HAL open science

Statique des poutres, résistance des matériaux

Jean-Michel Génevaux

To cite this version:

Jean-Michel Génevaux. Statique des poutres, résistance des matériaux. Engineering school. France. 2013. cel-00611692v5

HAL Id: cel-00611692

https://cel.hal.science/cel-00611692v5

Submitted on 27 Jan 2016 (v5), last revised 11 Jan 2024 (v16)

HAL is a multi-disciplinary open access archive for the deposit and dissemination of scientific research documents, whether they are published or not. The documents may come from teaching and research institutions in France or abroad, or from public or private research centers.

L'archive ouverte pluridisciplinaire **HAL**, est destinée au dépôt et à la diffusion de documents scientifiques de niveau recherche, publiés ou non, émanant des établissements d'enseignement et de recherche français ou étrangers, des laboratoires publics ou privés.

ENSIM 4A

Mécanique :
Statique des poutres (résistance des matériaux)

Jean-Michel Génevaux
avec les complicités des étudiant-e-s qui m'ont détecté
les (trop) nombreuses autant qu'originales fautes d'orthographe et de grammaire.

Chaque fois que je me plante, je pousse.[1]

26 janvier 2016

Table des matières

1 Méthode de travail **3**
1.1 Les objectifs . . . 3
1.2 La pédagogie utilisée . . . 3
1.3 L'évaluation des compétences . . . 4

2 Cours de théorie des poutres **7**
2.1 Les ceintures de théorie des poutres . . . 7
2.2 Plan de progression dans cet enseignement . . . 7
2.2.1 J'ai lu les pages : . . . 8
2.2.2 J'ai obtenu les brevets . . . 8
2.2.3 Je suis référent des brevets : . . . 8
2.2.4 Lors de cette séance... . . . 8
2.3 Les Outils . . . 11
2.3.1 De l'élasticité à la théorie des poutres . . . 11
2.3.2 Notion de poutre . . . 15
2.3.3 Liaisons - isostaticité - hyperstaticité . . . 18
2.3.4 Efforts intérieurs . . . 26
2.3.5 Description de la section droite . . . 31
2.3.6 Annexe 1 . . . 36
2.4 Lois de comportement de la poutre . . . 36
2.4.1 Objectif . . . 36
2.4.2 1ère cinématique . . . 36
2.4.3 2nd cinématique . . . 41
2.4.4 3ième cinématique . . . 46
2.4.5 Formules de Bresse . . . 47
2.4.6 Exemple d'utilisation : sollicitation de traction . . . 51
2.4.7 flexion simple autour de l'axe $H\vec{z}$ . . . 52
2.5 Résolutions de problèmes . . . 54
2.5.1 Résolution par superposition . . . 54
2.5.2 Méthodes énergétiques . . . 55
2.5.3 Résolution de systèmes hyperstatiques . . . 57
2.5.4 Systèmes articulé . . . 60
2.6 Dimensionnement . . . 60
2.6.1 Cercle de Mohr des contraintes . . . 60
2.6.2 Critères de limite d'élasticité . . . 60
2.6.3 Méthode de calcul . . . 61
2.6.4 Exemple de calcul . . . 62
2.7 Non linéarités géométriques (grands déplacements) . . . 63
2.8 Formulation variationnelle . . . 63
2.8.1 Principe des travaux virtuels . . . 63
2.8.2 Equation d'équilibre . . . 63
2.8.3 Modèle variationnel en déplacement . . . 64
2.8.4 Modèle variationnel mixte . . . 64

Si vous êtes l'une des 208 personnes qui téléchargent annuellement ce polycopié sur http ://www.archives-ouvertes.fr, et que vous passez par Le Mans, venez m'offrir un café (sans sucre)... et on en profitera pour parler du contenu afin de l'améliorer.

Jean-Michel

Chapitre 1

Méthode de travail

1.1 Les objectifs

Cet enseignement sera dispensé pendant les séances de CRAIES (”Coopérons à notre Rythme d'Apprentissage Individualisé Efficace et Sympathique”). Lorsque plusieurs enseignements sont proposés pendant les séances de CRAIE, vous choisissez à quelle séance vous vous rendez. Pour que vous puissez organiser vos apprentissages, pour chacun des enseignements, un plan de travail personnel et pour l'année résume :

— les étapes de formation (brevets),
— les objectifs de formations (ceintures ou examen).
— le nombre de séances à priori qu'il vous faut suivre,

1.2 La pédagogie utilisée

Les séquences d'enseignement en présentiel (CRAIES) sont divisées en quatres parties :

— Lors de votre entrée dans la salle, vous prenez un plot de couleur et vous y insérez le triaide et éventuellement le drapeau du brevet dont vous êtes référent. Vous posez en évidence sur la table votre plot.
— Lecture silencieuse du polycopié pendant 10 minutes. Vous cochez les lieux où vous avez une difficulté, au besoin notez votre question. Durant cette phase, vous ne cherchez pas de l'aide auprès de vos collègues.
— Lors d'un second temps, il est demandé à chacun s'il a une question. La question est posée à haute voix, l'enseignant répond à tous. Ce module étant ouvert gratuitement sur le net, nous souhaitons enregistrer en vidéo les phases de questions-réponses qui seront ensuite indexées dans le polycopié aux lieux adéquats, ce qui permettra de les consulter en différé. Cela permettra aux personnes suivant ce cours à distance, de consulter les FAQ (frequently asked questions). Si vous ne souhaitez pas apparaître à l'écran, par respect pour votre droit à l'image ou pour cause mise en plis défectueuse ce matin là car vous aviez tellement travaillé hier soir, seule votre voix peut être enregistrée en ne vous placant pas dans le cadre de la webcam. La prise d'image est assurée par un étudiant-caméraman. Un autre étudiant veille à ce que l'enseignant répête la question et lui fait signe s'il oublie de le faire, puis vérifie dans les faq que cette question n'a pas déjà été enregistrée. Si oui, il fait signe à l'étudiant-caméraman qu'il peut arrêter la prise d'image. L'enseignant continue de répondre à la question posée.
— Une phase d'exercices (brevets) est alors faite, à votre rythme. La banque de brevet regroupe l'ensemble des exercices (*https ://cel.archives-ouvertes.fr/cel-00611694*). Ils ont été écrits suite aux erreurs rencontrées les plus fréquemment dans les copies d'examen. Cette banque de brevets concerne l'ensemble des trois années de formation à l'ENSIM. Un arbre des connaissances vous permet, en grisant les brevets dont vous êtes détenteur-trice de savoir où vous en êtes dans la formation proposée. Pour un brevet que vous avez bien compris, vous pouvez en devenir le référent : votre rôle est alors d'aider les autres à l'obtenir. Un

système de drapeau, que vous posez sur votre table lors des séances suivantes, permets aux étudiants de vous identifier et de venir chercher de l'aide. Vous n'êtes pas obligé de répondre instantanément à la demande d'aide : finissez ce que vous êtes en train de faire. Néanmoins, bien que le demandeur d'aide puisse commencer un autre brevet en vous attendant, ne le laissez pas mariner pendant 1/2 h. L'aide de l'enseignant se concentre sur les brevets pour lesquels il n'y a pas encore de référent. Afin que chacun puisse se concentrer sur son travail, si vous échangez avec vos voisins, merci de le faire en chuchotant.
— Les trois dernières minutes d'une séquence sont utilisées pour noter votre progression sur le plan de travail et de prendre un peu de recul sur votre activité pendant cette séance.

1.3 L'évaluation des compétences

L'évaluation est faite par la validation de compétences. Le chaînage des compétences testées est indiqué en début du polycopié. Une compétence est acquise lorsque
— vous trouvez le(s) résultat(s),
— votre réponse à cette compétence ne présente pas d'erreur d'homogénéité,
— votre réponse à cette compétence utilise des écritures complètes (vecteurs, bases, points d'expression d'un torseur, unités pour un résultat chiffré).
Insistons : une compétence n'est pas acquise si la démarche est juste, mais le résultat faux (erreur de calcul lors de cette compétence, ou lors des compétences parentes).

La validation des compétences est faite soit par un examen, soit par des ceintures. Chacun choisi son type d'évaluation lors de la seconde séance d'enseignement de cette matière.
— Si vous optez pour une évaluation par un examen classique de 1h30, pour vous entraîner à manipuler les concepts, à prendre un peu de hauteur et vous approprier la démarche globale, des sujets de travaux dirigés, des sujets d'examens et leur corrigés sont disponibles sur *http ://umtice.univ-lemans.fr/course/view.php ?id=403*.
— Si vous optez pour une évaluation par ceintures, vous pouvez tenter d'obtenir une ceinture lorsque vous vous sentez prêt-e à le faire. Vous ne pouvez tenter qu'une ceinture à la fois. Vous pouvez tenter une ceinture au maximum 3 fois. Si au bout de 3 tentatives, vous ne la détenez pas, vous pouvez tenter la ceinture $n+1$ suivante (3 fois). L'obtention de la ceinture de niveau $n+1$ vous attribue alors les ceintures de niveaux $n+1$ et n.

Le passage d'une ceinture se fait en deux phases :
— **phase continue** : Vous passez des ceintures en autonomie, à votre rythme, jusqu'à 17 jours avant le jury.
  — Vous téléchargez le sujet sur UMTICE
  — Sur votre copie (fournie), à coté de la déclaration suivante : *"Je m'engage sur l'honneur à n'évoquer avec personne le contenu du sujet de passage de cette ceinture. Cependant, dans le cas où je ne réussirais pas à l'obtenir, j'ai compris pouvoir discuter de mon travail avec les étudiants ayant acquis cette ceinture. Si l'enseignant à la preuve que je n'ai pas respecté mon engagement (j'ai admis le non-respect, je suis incapable de refaire la ceinture en mode surveillé...), un rapport de fraude est fait par l'enseignant et transmis au directeur de l'école ou au directeur de l'UFR qui transmets à la commission de discipline de l'université. L'enseignant y demandera que je ne puisse plus passer de ceintures en autonomie dans la matière concernée pour l'année universitaire en cours."*, vous écrivez "lu et approuvé" et vous signez. Cela permet à vos camarades de faire une mesure "libre et non faussée" de leurs savoirs scientifiques et non de leur compétence de mémorisation... ou de (risquée) recopie.
  — Vous répondez au sujet en respectant votre engagement. Ceci peut être fait chez vous, dans une autre salle, informatique si nécessaire, au moment qui vous convient.
  — Vous apportez votre copie, sujet et brouillon, le tout agrafé dans cet ordre, à l'enseignant de la matière concernée pendant une séance d'enseignement du responsable de cette ceinture, que ce soit dans cette matière ou dans une autre, à l'Ensim ou à l'UFR Sciences. Pour trouver les heures et salles où le trouver, consultez ADSOFT filtre "genevaux".

    - Pour estimer si vous en êtes l'auteur de la copie, l'enseignant décide alors soit de vous poser une question sur au moins un des items de votre copie et brouillon, soit vous demande de refaire immédiatement votre copie sans avoir accès à vos brouillons, soit ne pas vous demander de justification.
- **phase terminale** : au moins 10 jours avant le jury, vous êtes convoqué pour passer une ceinture surveillée pendant une durée de 1h15. En cas d'absence, les procédures sont les mêmes que pour un examen.
    - Si vous n'avez pas obtenu l'ensemble des ceintures en autonomie lors de la phase continue, vous composez sur une ceinture que vous n'avez pas obtenue : venez avec votre sujet.
    - Si vous êtes détenteur de toutes les ceintures en autonomie, l'enseignant choisi l'une des ceintures que vous avez réussie, et vous la refaite sans documents sauf le polycopié de cours vierge qui vous sera fourni par l'enseignant. Pour vous raviver la mémoire, vous avez encore accès sur umtice aux sujets jusqu'au jour J.

Etre détenteur d'une ceinture, implique qu'en tant qu'expert de celle-ci, vous aidiez vos camarades à l'obtenir, en les orientant sur les brevets afférents, en répondant à leur questions sur ces brevets, en insistant sur des points qui vous ont éventuellement fait rater la ceinture dans des tentatives précédentes, en inventant des exercices similaires, sans dévoiler le contenu du sujet de la ceinture ni les réponses.

L'interfaçage avec les modalités de contrôle des connaissances nécessite, hélas, une note... (Relire l'invariant pédagogique 19 de Célestin Freinet [13]). Le cumul de vos points vous fourni la note. Nous transmettrons les compétences que chacun d'entre vous a validées, aux collègues des enseignements à venir qui ont comme prérequis des compétences de ce module.

Nous vous souhaitons une bonne découverte, une intéressante confrontation des modèles que nous développerons lors de cette formation à la réalité des essais effectués en travaux pratiques, et bien sûr... une bonne coopération entre vous, sauf pour le passage des ceintures.

Bibliographie

[1] M. Guez, *La communication non violente*, stage 1

[2] J.M. Génevaux, *Introduction aux tenseurs*, cours de l'Ensim niveau L3, http ://www.archives-ouvertes.fr

[3] Albigès Résistance des matériaux

[4] Courbon

[5] Feodossiev

[6] Laroze Résistance des matériaux et structures (tome 2) éd. : Masson-Eyrolle

[7] Germain Introduction à la mécanique des milieux continus éd. : Masson

[8] Timoshenko

[9] Techniques de l'ingénieur, B5 I, 600,601, 5020, 5040 (concentrations de contraintes)

[10] JM Génevaux, *Base de l'acoustique*, cours de Licence Professionnelle Vibration Acoustique, http ://www.archives-ouvertes.fr

[11] JM Génevaux, *Modélisation*, cours de 4ième année de l'Ecole Nationale Supérieure d'Ingénieurs du Mans, http ://www.archives-ouvertes.fr

[12] S Durand, *Mécanique des solides déformables*, cours de 4ième année de l'Ecole Nationale Supérieure d'Ingénieurs du Mans

[13] J.M. Génevaux A. Pelat, *Une pédagogie participative en école d'ingénieur (alias Freinet 5CH)*, formation pédagogique de l'Université du Maine, mars 2014, https ://cel.archives-ouvertes.fr/ ? ? ?

Chapitre 2

Cours de théorie des poutres

2.1 Les ceintures de théorie des poutres

1. blanche (2 pts) : être venue une fois en cours de théorie des poutres pour récupérer le polycopié.
2. jaune (en autonomie, 3 pts) : savoir déterminer si un système est isostatique, hypostatique ou hyperstatique de degré n.
3. orange (en autonmie, 2 pts) : savoir déterminer les composantes d'un torseur d'efforts intérieurs.
4. verte (en autonomie, 3 pts) : savoir déterminer un élément du torseur de déplacement d'un point.
5. bleue (en autonomie, 3 pts) : savoir déterminer le chargement maximal admissible d'une structure.
6. marron (en autonomie, 3 pts) : savoir résoudre un problème hyperstatique extérieurement.
7. noire 1ième dan (en autonomie, 3 pts) : savoir résoudre un problème hyperstatique intérieurement.
8. noire 2ième dan (en autonomie, 4 pts) : savoir optimiser la masse d'une structure en spaghettis, soutenant une charge, la position des points d'appuis étant imposés.

Si nous avions eu 22.5 h de formation, votre note serait le cumul des points acquis.

En 2015-2016, en raison d'un volume de formation de 15 h et non de 22.5 h comme dans les années précédent septembre 2014, votre note sera le cumul des points acquis multiplié par 22.5/15.

Nous ne désespérons pas qu'un jour, le volume de formation revienne à 22.5 h. La direction des études nous indique que ce sera à négocier pour septembre 2020 lors de la prochaine habilitation de la CTI.

Vous êtes économe de votre énergie ? Alors, détenir les ceintures blanche, jaune, orange vous donne 7 points, que l'on multiplie par 22.5/15, donc une note finale de 10.5/20... par contre, vous aurez besoin des compétences verte, bleue... en tp, dans les cours de l'année prochaine.

2.2 Plan de progression dans cet enseignement

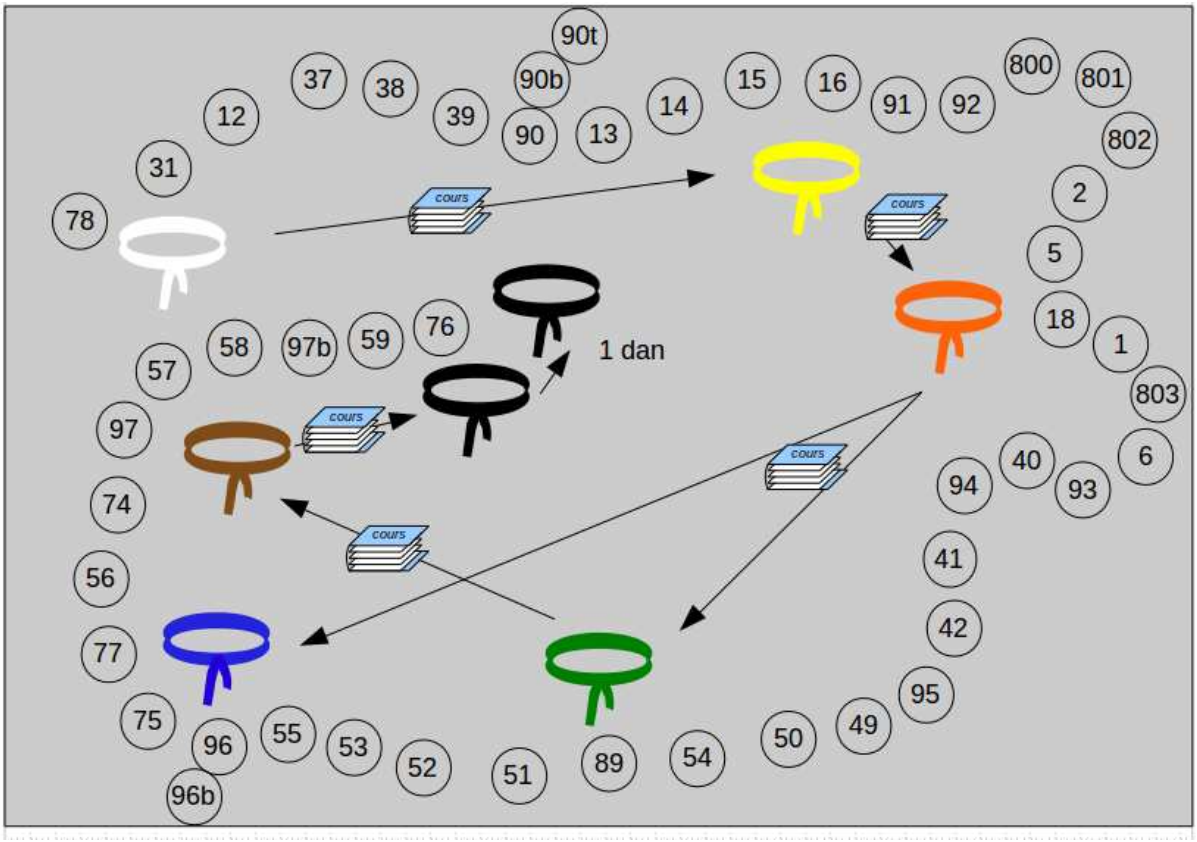

FIGURE 2.1 – Chaînage de progression des ceintures et des brevets.

Pour que vous veilliez à ne pas prendre du retard dans votre progression, veuillez compléter au fur et à mesure des séances les brevets obtenus (figure 2.1), les pages lues, les numéros de brevets dont vous êtes référent et les impressions sur chaque séance.

2.2.1 J'ai lu les pages :

1 3 5 7 9 11 13 15 17 19 21 23 25 27 29 31 33 35 37 39 41 43 45 47 49 51 53 55 57 59 61 63 65 67

2.2.2 J'ai obtenu les brevets

Complétez la figure 2.1.

2.2.3 Je suis référent des brevets :

2.2.4 Lors de cette séance...

Compléter * avec "content", "énervé", "déçu", "inquiet", "fatigué", "satisfait", "soulagé", ...

— Aujourd'hui, je me sens * ...
du travail que j'ai effectué durant le cours, car ...

— Aujourd'hui, je me sens * ...
du travail que j'ai effectué durant le cours, car ...

— Aujourd'hui, je me sens * ...
du travail que j'ai effectué durant le cours, car ...

— Aujourd'hui, je me sens * ...
du travail que j'ai effectué durant le cours, car ...

— Aujourd'hui, je me sens * ...
du travail que j'ai effectué durant le cours, car ...

— Aujourd'hui, je me sens * ...
du travail que j'ai effectué durant le cours, car ...

— Aujourd'hui, je me sens * ...
du travail que j'ai effectué durant le cours, car ...

— Aujourd'hui, je me sens * ...
du travail que j'ai effectué durant le cours, car ...

— Aujourd'hui, je me sens * ...
du travail que j'ai effectué durant le cours, car ...

— Aujourd'hui, je me sens * ...
du travail que j'ai effectué durant le cours, car ...

— Aujourd'hui, je me sens * ...
du travail que j'ai effectué durant le cours, car ...

— Aujourd'hui, je me sens * ...
du travail que j'ai effectué durant le cours, car ...

Statique des poutres

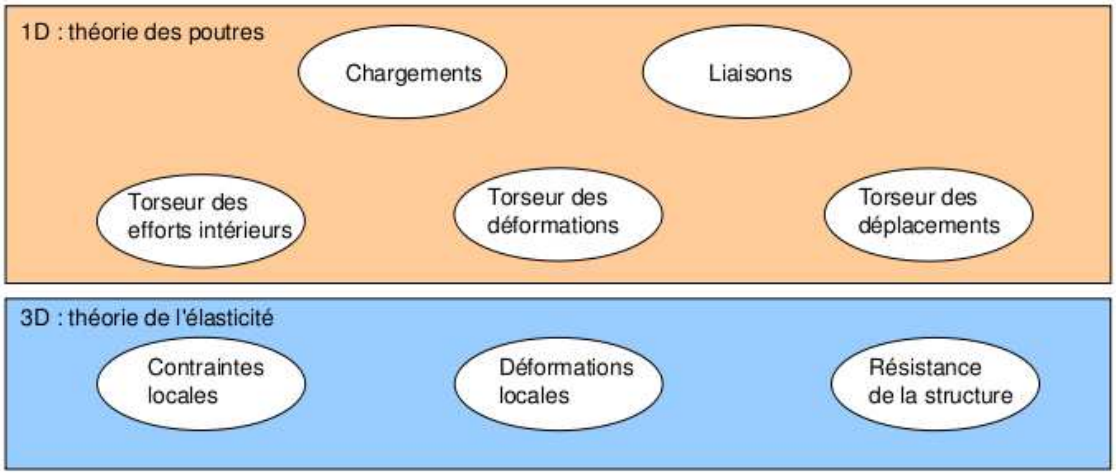

FIGURE 2.2 – Les différents concepts nécessaires à la théorie des poutres.

De la ceinture
blanche
...
à la ceinture
jaune.

2.3 Les Outils

2.3.1 De l'élasticité à la théorie des poutres

Le synopsis de la démarche associée à la théorie des poutres est présenté figure 2.2.

Nous travaillons ici dans un repère local à un point. Nous noterons les vecteurs de ce repère local $\vec{x}, \vec{y}, \vec{z}$.

La théorie des poutres est une simplification de la théorie de l'élasticité. Elle peut être envisagée lorsque le corps solide déformable possède une dimension bien plus grande que les deux autres. Un solide de ce type sera appelé *poutre*. Si l'on fait une section dans le plan des petites dimensions, le barycentre de cette section sera noté H. Si vous lisez d'autres livres de théorie des poutres, ce point est généralement appelé G. Pour éviter que vous ne le confondiez avec le centre de gravité de la poutre complète (erreur devenue classique ces dernières années, mais extrêmement énervante pour l'enseignant), nous choisirons de l'appeler par la lettre H. L'ensemble des barycentres de la poutre défini la *ligne moyenne*. Si la section est perpendiculaire à la ligne moyenne, elle sera appelée *section droite*. La position sur cette ligne moyenne est repérée par une abscisse s. Cette ligne moyenne peut être continue, discontinue, être continuement dérivable par rapport à la variable s ou non.

La théorie des poutres fournie des solutions en déplacement et contraintes qui ne sont pas nécessairement valables en tout point. Mais loin des points d'application des chargements, des liaisons (blocages cinématiques) et des variations brusques de section, elle est tout à fait suffisante. Ces conditions sont présentes en de nombreux points de ce type de structures.

Nous rapellons les grandeurs et relations utiles en élasticité tridimensionnelle : (voir tableau 2.1)

Le même jeu de relations est présent dans le cas de la théorie des poutres, seules les grandeurs utilisées sont décrites à l'aide d'objets que l'on appelle torseur. Ce sont les mêmes êtres mathématiques que ceux que vous avez utilisé en mécanique des solides indéformables pour décrire leur mouvement. Ils seront ici simplement associés aux déplacement et rotation d'une section droite, aux déformations d'une section droite et aux efforts généralisés (résultante et moment) sur cette section.

Analyse à l'échelle locale 3D

Nous ne rapellerons que quelques définitions de l'élasticité linéaire isotrope.

— Les différentes possibilités de déformations d'un volume élémentaire (dx dy dz). On définit les 3 déformations d'allongement (ou de contraction) ϵ_{xx}, ϵ_{yy}, ϵ_{zz}, ainsi que les 6 déformations de cisaillement ϵ_{xy}, ϵ_{yz}, ϵ_{zx}, ϵ_{yx}, ϵ_{zy}, ϵ_{xz}.

— Tenseur des déformations. Ces 9 composantes peuvent être ordonnées dans une matrice

	déplacements	déformations	contraintes
	$\vec{u}$	$\bar{\bar{\epsilon}}$	$\bar{\bar{\sigma}}$
condition aux limites en déplacement	$\vec{u} = \vec{u}_d$ sur Γ_u		
passage déplacements déformations	+ éq. compatibilité $\epsilon_{ik,jl} - \epsilon_{kj,il} = \epsilon_{il,jk} - \epsilon_{lj,ik}$ pour $i \neq j$ et $l \neq k$	$\bar{\bar{\epsilon}} = 1/2 \left(\bar{\bar{grad}}\, \vec{u} +^T \bar{\bar{grad}}\, \vec{u} \right)$	+ éq. compatibilité (Beltrami) $(1+\nu)\Delta\sigma_{ij} + \frac{\partial^2 (trace\bar{\bar{\sigma}})}{\partial x_i \partial x_j} = 0$ si $\bar{\bar{grad}} f = 0$
loi de comportement		$\bar{\bar{\epsilon}} = \frac{1+\nu}{E}\bar{\bar{\sigma}} - \frac{\nu}{E} trace(\bar{\bar{\sigma}})\bar{I}_d$	$\bar{\bar{\sigma}} = 2\mu\bar{\bar{\epsilon}} + \lambda trace(\bar{\bar{\epsilon}})\bar{I}_d$
équations d'équilibre (statique)	éq. de Navier : $(\lambda+\mu)\vec{grad}(div\vec{u})$ $+\mu div(\bar{\bar{grad}}\vec{u}) + \rho\vec{u} = 0$		$\vec{div}\bar{\bar{\sigma}} + \rho\vec{f} = 0$ $\frac{\partial\sigma_{xx}}{\partial x} + \frac{\partial\sigma_{xy}}{\partial y} + \frac{\partial\sigma_{xz}}{\partial z} + f_x = 0$ $\frac{\partial\sigma_{xy}}{\partial x} + \frac{\partial\sigma_{yy}}{\partial y} + \frac{\partial\sigma_{yz}}{\partial z} + f_y = 0$ $\frac{\partial\sigma_{xz}}{\partial x} + \frac{\partial\sigma_{yz}}{\partial y} + \frac{\partial\sigma_{zz}}{\partial z} + f_z = 0$
condition aux limites en contraintes			$\vec{T}(P,\vec{n}) = \bar{\bar{\sigma}}\vec{n} = \vec{F}_d$ sur Γ_f
passage contrainte torseur			$N = \int_S \sigma_{xx} dS$ $T_y = \int_S \sigma_{xy} dS$ $T_z = \int_S \sigma_{xz} dS$ $M_x = \int_S \sigma_{\theta x} r dS$ $M_{fy} = \int_S \sigma_{xx} z dS$ $M_{fz} = -\int_S \sigma_{xx} z dS$

TABLE 2.1 – Equations de la mécanique des solides déformables dans le cas d'une modélisation tridimensionnelle

	torseur des déplacements	torseur des déformations	torseur des efforts intérieurs
	$\{U\} = \left\{ \begin{array}{c} \breve{\omega} \\ \vec{u} \end{array} \right\}_H$	$\{Def\} = \left\{ \begin{array}{c} \alpha_x \breve{x} + \alpha_y \breve{y} + \alpha_z \breve{z} \\ \epsilon_x \vec{x} + \gamma_y \vec{y} + \gamma_z \vec{z} \end{array} \right\}_H$	$\{\tau_{int}\} = \left\{ \begin{array}{c} N\vec{x} + T_y \vec{y} + T_z \vec{z} \\ M_x \breve{x} + M_{fy} \breve{y} + M_{fz} \breve{z} \end{array} \right\}_H$
condition aux limites en déplacement	$\{U\} = \{U\}_d$ au point P_d		
passage déplacements déformations	formules de Bresse (fonction de $\epsilon_x, \gamma_y, ...$)		
loi de comportement	formules de Bresse (fonction de $N, T_y, ...$)	$\alpha_x = M_x / GI_0^c$ $\alpha_y = M_{fy} / EI_{Hy}$ $\alpha_z = M_{fz} / EI_{Hz}$ $\epsilon_x = N/ES$ $\gamma_y = T_y / GS_y$ $\gamma_z = T_z / GS_y$	$M_x = \alpha_x GI_0^c$ $M_{fy} = \alpha_y EI_{Hy}$ $M_{fz} = \alpha_z EI_{Hz}$ $N = \epsilon_x ES$ $T_y = \gamma_y GS_y$ $T_z = \gamma_z GS_z$
équations d'équilibre (poutre droite)			$p_x + \frac{dN}{ds} = 0$ $p_y + \frac{dT_y}{ds} = 0$ $p_z + \frac{dT_z}{ds} = 0$ $c_x + \frac{dM_x}{ds} = 0$ $c_y + \frac{dM_{fy}}{ds} - T_z = 0$ $c_z + \frac{dM_{fz}}{ds} + T_y = 0$
condition aux limites en chargement			$-\{\tau_{s+}\} + \{\tau_{s-}\} = \{\tau_d\}$ au point P_f
passage torseur contrainte			$\sigma_{xx} = N/S - \frac{M_{fy}\tilde{z}}{I_{Hy}} + \frac{M_{fz}\tilde{y}}{I_{Hz}}$ $\sigma_{yx} = \frac{T_y g_y(\tilde{y},\tilde{z})}{S}$ $\sigma_{zx} = \frac{T_z g_z(\tilde{y},\tilde{z})}{S}$ $\sigma_{yy} = 0$ $\sigma_{yz} = 0$ $\sigma_{zz} = 0$ $\sigma_{\theta x} = \frac{M_x \tilde{r} g_\theta(\tilde{y},\tilde{z})}{I_0}$

TABLE 2.2 – Equations de la mécanique des solides déformables dans le cas d'une modélisation unidimensionnelle.

associée au tenseur des déformations $\bar{\bar{\epsilon}}$. Ce tenseur est symétrique de part sa construction. Il y a donc 6 composantes indépendantes.

— Tenseur des contraintes. Il est associé aux contraintes agissant sur chaque facette d'un parallélépipède. La facette de normale $\vec{x}$ subit les contraintes σ_{xx}, σ_{yx}, σ_{zx}. Nous appellerons E le module de Young du matériau (en Pa). Nous appellerons ν le coefficient de Poisson du matériau (sans unité). Nous appellerons $G = \frac{E}{2(1+\nu)}$ le module de Coulomb du matériau (en Pa). La loi de comportement permettant de passer du tenseur des déformations au tenseur des contraintes est,

$$\bar{\bar{\epsilon}} = \frac{1+\nu}{E}\bar{\bar{\sigma}} - \frac{\nu}{E} trace(\bar{\bar{\sigma}})\bar{\bar{I}}_d, \tag{2.1}$$

ou

$$\bar{\bar{\sigma}} = 2\mu\bar{\bar{\epsilon}} + \lambda trace(\bar{\bar{\epsilon}})\bar{\bar{I}}_d, \tag{2.2}$$

avec les deux coefficients de Lamé donnés par,

$$\mu = \frac{E}{2(1+\nu)} = G, \tag{2.3}$$

$$\lambda = \frac{E\nu}{(1+\nu)(1-2\nu)}. \tag{2.4}$$

On rapelle que la trace d'une matrice est la somme des termes sur la diagonale de celle-ci.

Tableau 1 : Caractéristiques de plusieurs matériaux.

matériau	Mod. de Young 10^9 Pa	Coeff. de Poisson	lim. élas. trac. 10^6 Pa	lim. élast. compr. / lim. élas. traction	masse vol. kg/m^3
acier	210	0.285	200 à 600	1	7800
aluminium AU4G	75	0.33	300	1	2800
béton	14 à 21	0.3	300	11	1900
bronze	100	0.31	24	30	8400
cuivre	100	0.33	18	13	8900
fonte	100	0.29	18 à 25	33	7100
laiton	92	0.33	20	14	7300
marbre	25	0.3	50	150	2800
plexiglass	2.9	0.4	8	12	1800
titane	100	0.34	20 à 47d	10	4510
verre	60	0.2 à 0.3	3 à 8	100	2530

Analyse à l'échelle 1D

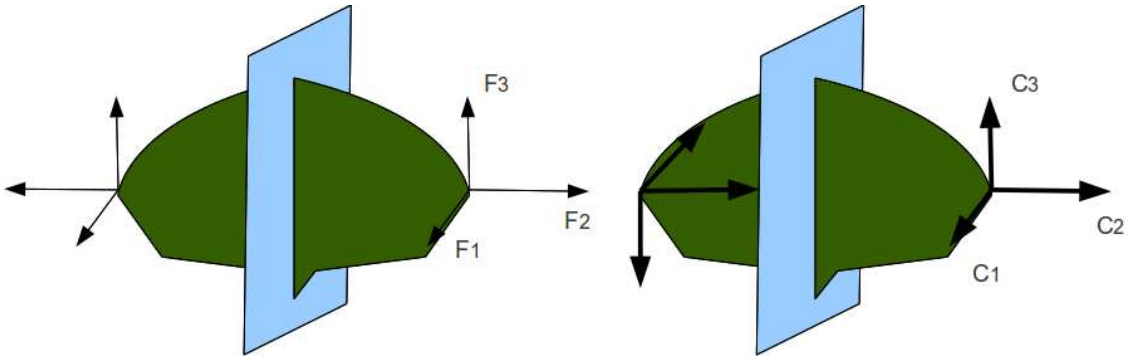

FIGURE 2.3 – Un vecteur et un pseudo-vecteur ne sont pas transformés de la même façon par un plan de symétrie.

On doit définir des grandeurs "équivalentes" à celles utilisées en 3D, au point de la section droite appartenant à la fibre moyenne. Nous utiliserons des torseurs : torseur de chargement, de mouvement possible à une liaison, de déplacement, d'inter-effort, de déformation, d'effort intérieur. Un torseur est toujours composé d'un vecteur appelé *résultante* $\vec{R}$ et d'un pseudo-vecteur appelé *moment* $\breve{M}$, et il est exprimé nécessairement en un point A. Pour ceux qui ne se souviennent plus de ce qu'est un pseudo-vecteur, consultez le cours sur les tenseurs de 3A [2]. Dans le cas d'un torseur de chargement, la figure 2.3 illustre que les forces F_i et les couples C_i en un point A ne subissent pas les mêmes transformations par un plan de symétrie : la force est un vecteur, le couple, un pseudo-vecteur.

Pour changer d'un point A à un point B, la formule de changement de point d'un torseur est à connaitre.

Pour un torseur de chargement, d'intereffort ou d'effort intérieurs :

$$\{\tau\} = \left\{ \begin{array}{c} \vec{R} \\ \breve{M}_A \end{array} \right\}_A = \left\{ \begin{array}{c} \vec{R} \\ \breve{M}_B \end{array} \right\}_B = \left\{ \begin{array}{c} \vec{R} \\ \breve{M}_A + \vec{R} \wedge \vec{AB} \end{array} \right\}_B. \tag{2.5}$$

Un moyen mnémotechnique pour retenir la formule de changement de point, est de vous souvenir de votre héro de jeunesse "BABAR" : $\breve{M}_B = \breve{M}_A + \vec{BA} \wedge \vec{R}$.

Pour un torseur de déplacement :

$$\{ U\} = \left\{ \begin{array}{c} \breve{\omega} \\ \vec{u}_A \end{array} \right\}_A = \left\{ \begin{array}{c} \breve{\omega} \\ \vec{u}_B \end{array} \right\}_B = \left\{ \begin{array}{c} \breve{\omega} \\ \vec{u}_A + \breve{\omega} \wedge \vec{AB} \end{array} \right\}_B . \tag{2.6}$$

• **Erreur classique :** Il ne faut pas oublier de préciser, pour tout torseur, en quel point il est exprimé.

Complément vidéo Pour un complément d'information, je vous invite à visionner les vidéos faq002, faq015, faq016, faq017, faq018, faq019 disponibles sur http ://umtice.univ-lemans.fr/course/view.php ?id=85

Assimilation Pour vérifier que vous avez assimilé ce paragraphe, je vous invite à obtenir les brevets 078, 031.

Si vous avez des difficultés, je vous invite à contacter le référent du brevet correspondant, dont le mél est disponible sur http ://umtice.univ-lemans.fr/course/view.php ?id=850.

Question fréquemment posée La vidéo *faq002* de réponse à une question fréquemment posée est disponible sur http ://video.univ-lemans.fr/users/jmgenev

2.3.2 Notion de poutre

Nous travaillons ici,

— soit dans dans un repère global associé à l'ensemble de la poutre. Nous noterons les vecteurs de ce repère global $\vec{i}, \vec{j}, \vec{k}$,

— soit dans dans un repère local à un point H. Nous noterons les vecteurs de ce repère local $\vec{x}, \vec{y}, \vec{z}$. Le vecteur $\vec{x}$ sera toujours choisi parallèle à la fibre moyenne. Les vecteurs $\vec{y}$ et $\vec{z}$ orthogonaux à $\vec{x}$, seront dans les directions principales de la section droite (voir paragraphe 2.3.5).

• **Erreur classique :** Il ne faut pas oublier de préciser, pour tout torseur, dans quel repère il est exprimé.

Principes et lois

Nous développerons une théorie linéaire, donc nous vérifierons le principe de superposition : si un chargement 1 implique un champ de torseurs de déplacement 1, un chargement 2 implique une

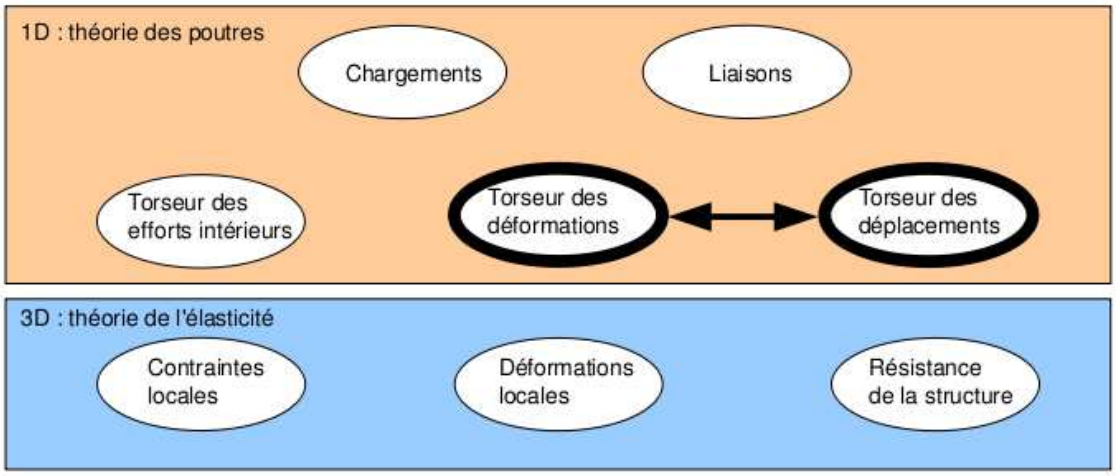

FIGURE 2.4 – Les concepts à la description du mouvement de la fibre moyenne.

champ de torseurs de déplacement 2, alors appliquer la somme des deux chargements implique un champ de déplacement somme des deux champs précédents.

Le principe de St Venant, exprime que la solution de la théorie des poutres fournie est admissible loin des points de chargement, de liaison, des discontinuités de fibre moyenne et de sa dérivée et des variations brusques de section.

Le mouvement d'un point M de la poutre sera associé au mouvement du point H de la section droite à laquelle il appartient. Il est donc nécessaire de définir le type de lien cinématique entre le point M et le point H. Différentes hypothèses de cinématique de section droite sont possibles :

— de Bernoulli : une section plane reste plane et normale à la fibre moyenne. Nous la nommerons plus tard, *cinématique numéro 2*,
— de Timoshenko : une section plane reste plane,
— de Bernoulli généralisée : une section plane peut se voiler. Nous la nommerons plus tard, *cinématique numéro 3*.

La rigidité équivalent de la section droite sera dépendante de la cinématique choisie.

Cinématique d'un point de la fibre moyenne

Ce paragraphe concerne les étapes mises en gras dans le synopsis figure 2.4.

— Le torseur des déplacements du barycentre d'une section peut être écrit

$$\{U\} = \left\{ \begin{array}{c} \breve{\omega} \\ \vec{u} \end{array} \right\}_H , \tag{2.7}$$

avec $\breve{\omega}$ l'angle dont à tourné la section droite, $\vec{u}$ le déplacement du point H. Les unités S.I. de ω est le radian qui est sans dimension, celles de u est le m.

— Le torseur des déformations entre deux points $H(s)$ et $H(s+ds)$ éloignés l'un de l'autre de ds qui peut être pris infiniment petit, est défini par :

$$\{Def\}_H = \lim_{ds \to 0} \frac{1}{ds} \left(\{U\}_{H(s+ds)} - \{U\}_{H(s)} \right) . \tag{2.8}$$

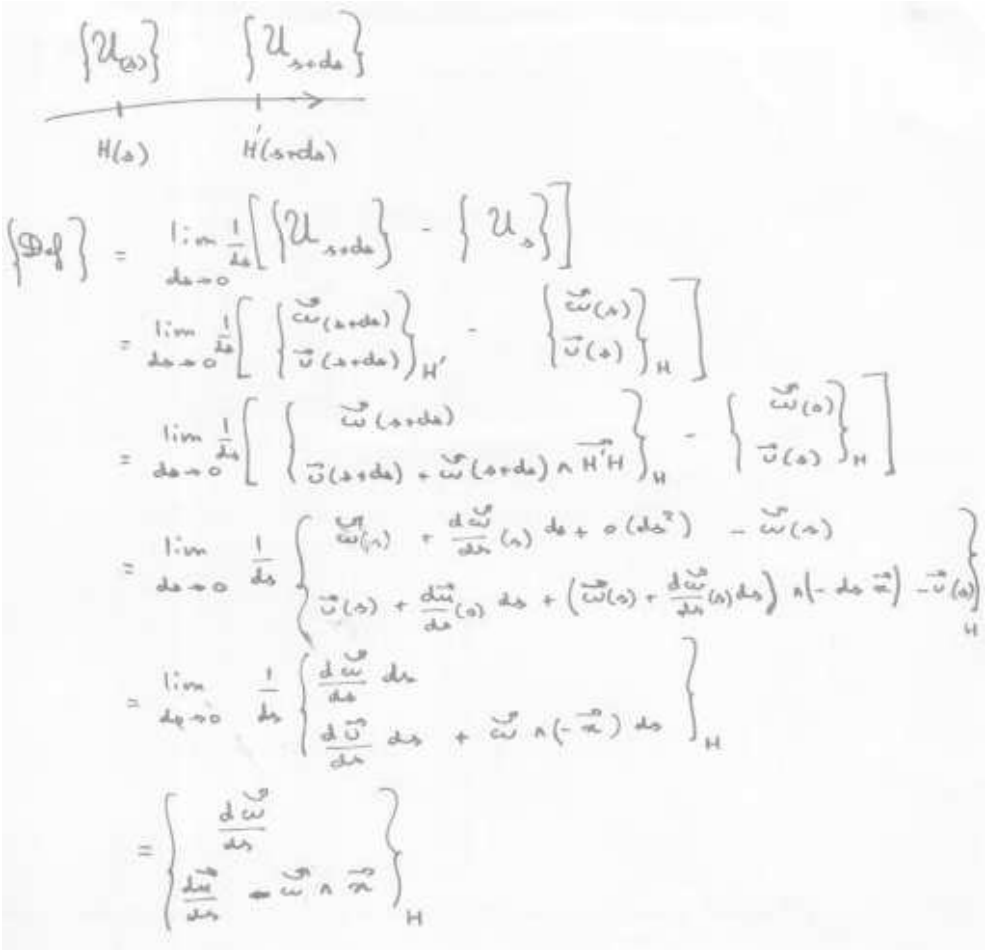

FIGURE 2.5 – Démonstration de l'expression du torseur des déformations.

Tout calculs faits (voir figure 2.5), on obtient,

$$\{Def\}_H = \left\{ \begin{array}{c} \frac{d\breve{\omega}}{ds} \\ \frac{d\vec{u}}{ds} - \breve{\omega} \wedge \vec{x} \end{array} \right\}_H . \tag{2.9}$$

Pour cette démonstration, vous noterez qu'est effectué un développement de Taylor des variables et que seuls les termes d'ordre 2 sont conservés. Si entre deux points H et H', le mouvement est celui d'un solide rigide, les deux torseurs sont reliés par la formule de changement de point, alors le torseur des déformations est nul.

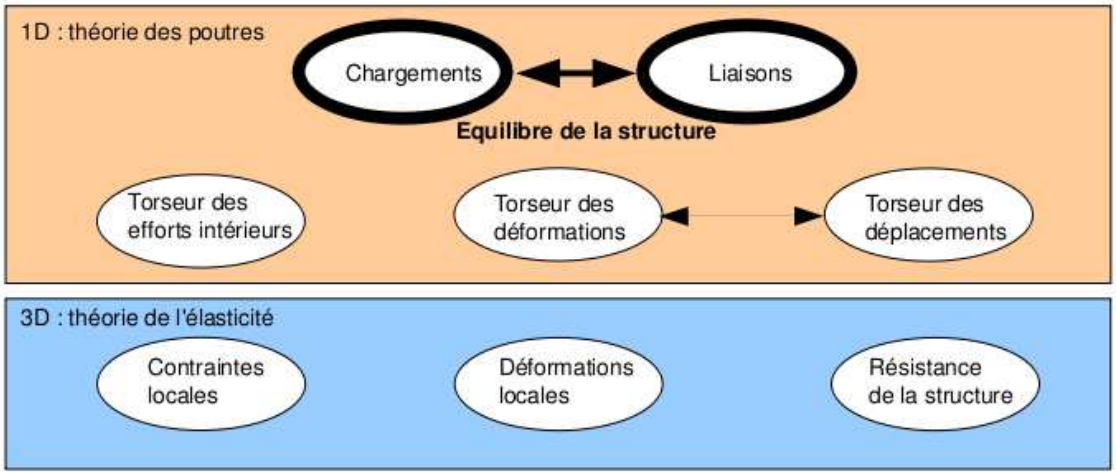

FIGURE 2.6 – Les concepts utiles à la détermination du degré d'hyperstatisme et des réactions aux liaisons.

Attention ! Dans ce cours,
- $\breve{\omega}$ désigne un angle de rotation (en radian), et non une vitesse de rotation (dans le torseur cinématique d'un solide, elle était notée $\vec{\Omega}_{S2/S1}$).
- $\vec{u}$ désigne un déplacement (en mètre)
- Ils sont donnés par rapport au repère global $(O,\vec{\imath},\vec{\jmath},\vec{k})$

Complément vidéo Pour un complément d'information, je vous invite à visionner la vidéo faq001 disponible sur http ://umtice.univ-lemans.fr/course/view.php ?id=850.

Assimilation Pour vérifier votre assimilation de ce paragraphe, je vous invite à faire le brevet 012.

Si vous avez des difficultés, je vous invite à contacter le référent du brevet correspondant, dont le mél est disponible sur http ://umtice.univ-lemans.fr/course/view.php ?id=850.

2.3.3 Liaisons - isostaticité - hyperstaticité

Ce paragraphe concerne les étapes mises en gras dans le synopsis figure 2.6.

Liaisons parfaites normalisée - torseur des efforts transmissibles

Dans ce cours, la résultante du torseur des efforts transmissibles sera notée $\vec{R}$, le moment sera noté $\breve{M}$. La liaison étant considérée parfaite, la puissance développée dans cette liaison doit être nulle quelles que soient les déplacements et rotations éventuels possibles. Ceci implique que le travail d'une liaison soit nul :

$$\left\{ \begin{array}{c} \breve{\omega} \\ \vec{u}_A \end{array} \right\}_A \otimes \left\{ \begin{array}{c} \vec{R} \\ \breve{M}_A \end{array} \right\}_A = 0, \tag{2.10}$$

qui se développe en

$$\breve{\omega}.\breve{M}_A + \vec{u}_A.\vec{R} = 0. \tag{2.11}$$

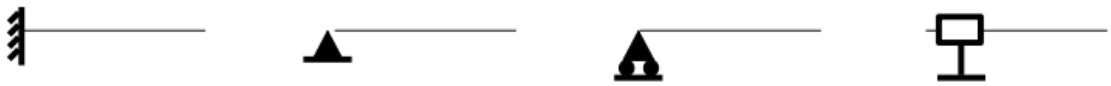

FIGURE 2.7 – La symbolique des liaisons 2d utilisée dans ce cours (non normalisée).

Ci-dessous, sont donnés les torseurs d'efforts transmissibles. On peut les retrouver à partir des formules ci-dessus, en écrivant pour la liaison choisi le torseur cinématique associé (mouvements de translation et de rotation autorisés par la liaison), puis choisir un torseur d'inter-effort qui a a priori toutes les composantes en résultante et en moment, et écrire que le commoment est nul quels que soient l'amplitude des mouvements possibles.

Les liaisons associées à un problème tridimensionnel sont normalisées. La symbolique est donc la même que celle que vous utilisez pendant la formation de Technologie-Mécanique. Utilisez les dessins associés !

— liaison tridimensionnelle encastrement : $\{\tau\}_A = \left\{ \begin{array}{c} R_i\vec{i} + R_j\vec{j} + R_k\vec{k} \\ C_i\breve{i} + C_j\breve{j} + C_k\breve{k} \end{array} \right\}_A$,

— liaison tridimensionnelle pivot d'axe A$\vec{i}$: $\{\tau\}_A = \left\{ \begin{array}{c} R_i\vec{i} + R_j\vec{j} + R_k\vec{k} \\ C_j\breve{j} + C_k\breve{k} \end{array} \right\}_A$,

— liaison tridimensionnelle glissière d'axe A$\vec{i}$: $\{\tau\}_A = \left\{ \begin{array}{c} R_j\vec{j} + R_k\vec{k} \\ C_i\breve{i} + C_j\breve{j} + C_k\breve{k} \end{array} \right\}_A$,

— liaison tridimensionnelle hélicoïdale d'axe A$\vec{i}$ de pas p : $\{\tau\}_A = \left\{ \begin{array}{c} -\frac{2\pi C_i}{p}\vec{i} + R_j\vec{j} + R_k\vec{k} \\ C_i\breve{i} + C_j\breve{j} + C_k\breve{k} \end{array} \right\}_A$,

— liaison tridimensionnelle pivot glissant d'axe A$\vec{i}$: $\{\tau\}_A = \left\{ \begin{array}{c} R_j\vec{j} + R_k\vec{k} \\ C_j\breve{j} + C_k\breve{k} \end{array} \right\}_A$,

— liaison tridimensionnelle sphérique à doigt d'axe A$\vec{i}$ et A$\vec{j}$: $\{\tau\}_A = \left\{ \begin{array}{c} R_i\vec{i} + R_j\vec{j} + R_k\vec{k} \\ C_k\breve{k} \end{array} \right\}_A$,

— liaison tridimensionnelle sphérique en A : $\{\tau\}_A = \left\{ \begin{array}{c} R_i\vec{i} + R_j\vec{j} + R_k\vec{k} \\ \breve{0} \end{array} \right\}_A$,

— liaison tridimensionnelle appui plan de normale A$\vec{i}$: $\{\tau\}_A = \left\{ \begin{array}{c} R_i\vec{i} \\ C_j\breve{j} + C_k\breve{k} \end{array} \right\}_A$,

— liaison tridimensionnelle linéaire rectiligne de normale A$\vec{j}$ de direction A$\vec{i}$: $\{\tau\}_A = \left\{ \begin{array}{c} R_j\vec{j} \\ C_k\breve{k} \end{array} \right\}_A$,

— liaison tridimensionnelle linéaire annulaire d'axe A$\vec{i}$: $\{\tau\}_A = \left\{ \begin{array}{c} R_j\vec{j} + R_k\vec{k} \\ \breve{0} \end{array} \right\}_A$,

— liaison tridimensionnelle ponctuelle d'axe A$\vec{i}$: $\{\tau\}_A = \left\{ \begin{array}{c} R_i\vec{i} \\ \breve{0} \end{array} \right\}_A$.

Les liaisons associées à un problème bidimensionnel ne sont pas normalisées. Faites attention à la signification de chaque symbole en fonction de l'ouvrage. Pour notre part, la symbolique présentée dans la figure 2.7 sera utilisée. Pour un problème dans le plan (A,$\vec{i}$,$\vec{j}$) :

— liaison bidimensionnelle encastrement : $\{\tau\}_A = \left\{ \begin{array}{c} R_i\vec{i} + R_j\vec{j} \\ C_k\breve{k} \end{array} \right\}_A$,

— liaison bidimensionnelle appui simple : $\{\tau\}_A = \left\{ \begin{array}{c} R_i\vec{i} + R_j\vec{j} \\ 0\breve{k} \end{array} \right\}_A$,

— liaison bidimensionnelle appui sur rouleaux de normale A$\vec{j}$: $\{\tau\}_A = \left\{ \begin{array}{c} R_j\vec{j} \\ 0\breve{k} \end{array} \right\}_A$,

— liaison bidimensionnelle glissière d'axe A$\vec{i}$: $\{\tau\}_A = \left\{ \begin{array}{c} R_j\vec{j} \\ C_k\breve{k} \end{array} \right\}_A$.

• **Erreur classique :** Il ne faut pas, lorsque le problème est bidimensionnel, utiliser les liaisons tridimensionnelles (et inversement).

Assimilation Pour vérifier que vous avez assimilé ce paragraphe, je vous invite à obtenir les brevets 037 et 038.

Si vous avez des difficultés, je vous invite à contacter le référent du brevet correspondant, dont le mél est disponible sur http ://umtice.univ-lemans.fr/course/view.php ?id=850.

Torseurs de chargement

Dans ce cours, la résultante sera notée $\vec{F}$, le moment sera noté $\breve{C}$. Les différents torseurs de chargements sont :

— force concentrée au point A de direction $\vec{i}$

$$\{\tau_1\} = \left\{ \begin{array}{c} \vec{F} \\ \breve{0} \end{array} \right\}_A , \tag{2.12}$$

— couple concentré au point A de direction $\vec{i}$

$$\{\tau_2\} = \left\{ \begin{array}{c} \vec{0} \\ \breve{C} \end{array} \right\}_A , \tag{2.13}$$

— densité linéique de force $p\vec{i}$ sur un segment de longueur ds au point P

$$\{d\tau_3\} = \left\{ \begin{array}{c} p\vec{i}ds \\ \breve{0} \end{array} \right\}_P , \tag{2.14}$$

— densité linéique de couple $\breve{ci}$ sur un segment de longueur ds au point P

$$\{d\tau_4\} = \left\{ \begin{array}{c} \vec{0} \\ \breve{c}ids \end{array} \right\}_P , \tag{2.15}$$

— torseur équivalent exprimé au point C, d'un chargement linéique sur un segment AB :

$$\{\tau_5\} = \int_A^B \left\{ \begin{array}{c} \vec{p}ds \\ \breve{c}ds \end{array} \right\}_P = \int_A^B \left\{ \begin{array}{c} \vec{p}ds \\ \breve{c}ds + \vec{p}ds \wedge \vec{PC} \end{array} \right\}_C = \left\{ \begin{array}{c} \int_A^B \vec{p}ds \\ \int_A^B (\breve{c} + \vec{p} \wedge \vec{PC})ds \end{array} \right\}_C . \tag{2.16}$$

Attention dans la dernière égalité ci-dessus d'avoir exprimé $\vec{p}$ et $\breve{c}$ dans une base fixe qui ne dépend pas de l'abscisse curviligne.

Assimilation Pour vérifier que vous avez assimilé ce paragraphe, je vous invite à obtenir les brevets 039 et 090.

Si vous avez des difficultés, je vous invite à contacter le référent du brevet correspondant, dont le mél est disponible sur http ://umtice.univ-lemans.fr/course/view.php ?id=850.

isostaticité - hyperstaticité

Avant de rechercher les efforts intérieurs à une poutre, il est parfois nécessaire de calculer les réactions qui transitent par les liaisons qui maintiennent cette poutre en contact avec les autres solides voisins.

démarche La procédure suivante est à suivre

1. Isolement du solide. Pour ce faire :
   — vous définissez le solide ou l'ensemble de solides que vous souhaitez isoler (pour nous ce sera la poutre considérée),
   — par la pensée, vous entourez ce domaine isolé par une fine peau,
   — à chaque endroit où cette fine peau intersecte une liaison, ou un chargement, un torseur doit être écrit
2. Bilan des actions. En chaque point où doit être écrit un torseur, vous écrivez : le point, le type de liaison (éventuellement précisez de quel axe), le torseur (d'effort transmissible ou de chargement). Vous rajoutez à cette liste les torseurs de chargement à distance (pesanteur, forces électromagnétiques, ...)

3. Principe fondamental de la statique. Si le domaine isolé est en équilibre, la somme de ces torseurs est nulle. En présence d'un chargement linéique ou surfacique, l'écriture de l'équilibre doit faire apparaître l'intégration de ce torseur sur le domaine d'intégration (intégrale simple ou double).
4. Ecriture du système d'équations. Dans le cas d'un problème tridimensionnel, l'équilibre se traduit par l'écriture de 6 équations (trois de résultante, trois de moment). Dans le cas d'un problème bidimensionnel, l'équilibre se traduit par l'écriture de 3 équations (deux de résultante, une de moment autour d'un axe perpendiculaire au plan du problème).
5. Détermination du nombre d'inconnues hyperstatiques. Attention, **le calcul (nombre d'inconnues - nombre d'équations = degré d'hyperstatisme) est faux !** En effet, tout dépend comment les inconnues sont positionnées dans les équations. La méthode est la suivante :
   — Vous entourez en rouge les chargements. Ce sont les données du problème.
   — Parmis les réactions aux liaisons (les inconnues), vous entourez en bleu celles qui peuvent être déterminée en fonction des chargements.
   — Si toutes les inconnues sont déterminées : le système est dit isostatique.
   — Si toutes les inconnues ne peuvent pas être déterminées (deux inconnues sur une même équation, et qui n'apparaissent pas ailleurs par exemple), le système est hyperstatique vis-à-vis de ce degré de liberté. Vous choisissez l'une de ces inconnues que nous appellerons *inconnue hyperstatique*, vous l'encadrez en vert, et vous la supposez connue (au même titre que les chargements en rouge) pour recherchez toutes les inconnues qui peuvent de ce fait être maintenant déterminées (vous les entourez en bleu). Vous pouvez être amené à choisir plusieurs inconnues hyperstatiques.
   — **Le degré d'hyperstatisme est le nombre minimal d'inconnues (entourées en vert) qui ont dues être choisies comme hyperstatiques.**
6. Vous écrivez l'expression de chaque inconnue déterminée (en bleu), en fonction du chargement (en rouge) et des inconnues hypertatiques (en vert). Dans la suite du problème, chaque fois qu'une inconnue bleu apparaît, elle sera remplacée par son expression rouge et verte.

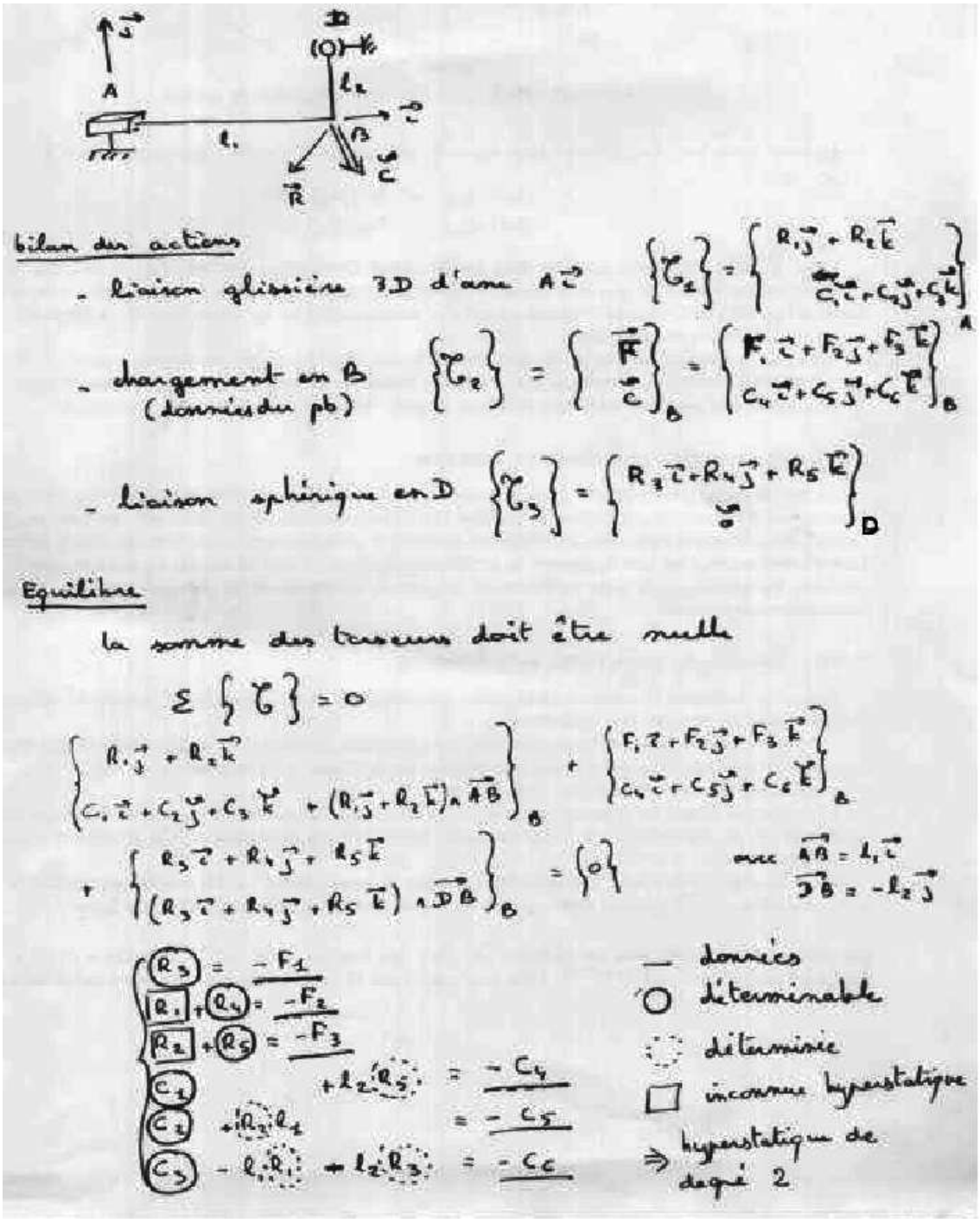

FIGURE 2.8 – Détermination du degré d'hyperstatisme pour un système 3D.

Exemples L'exemple de détermination du degré d'hyperstatisme d'un système tridimensionnel est présenté figure 2.8.

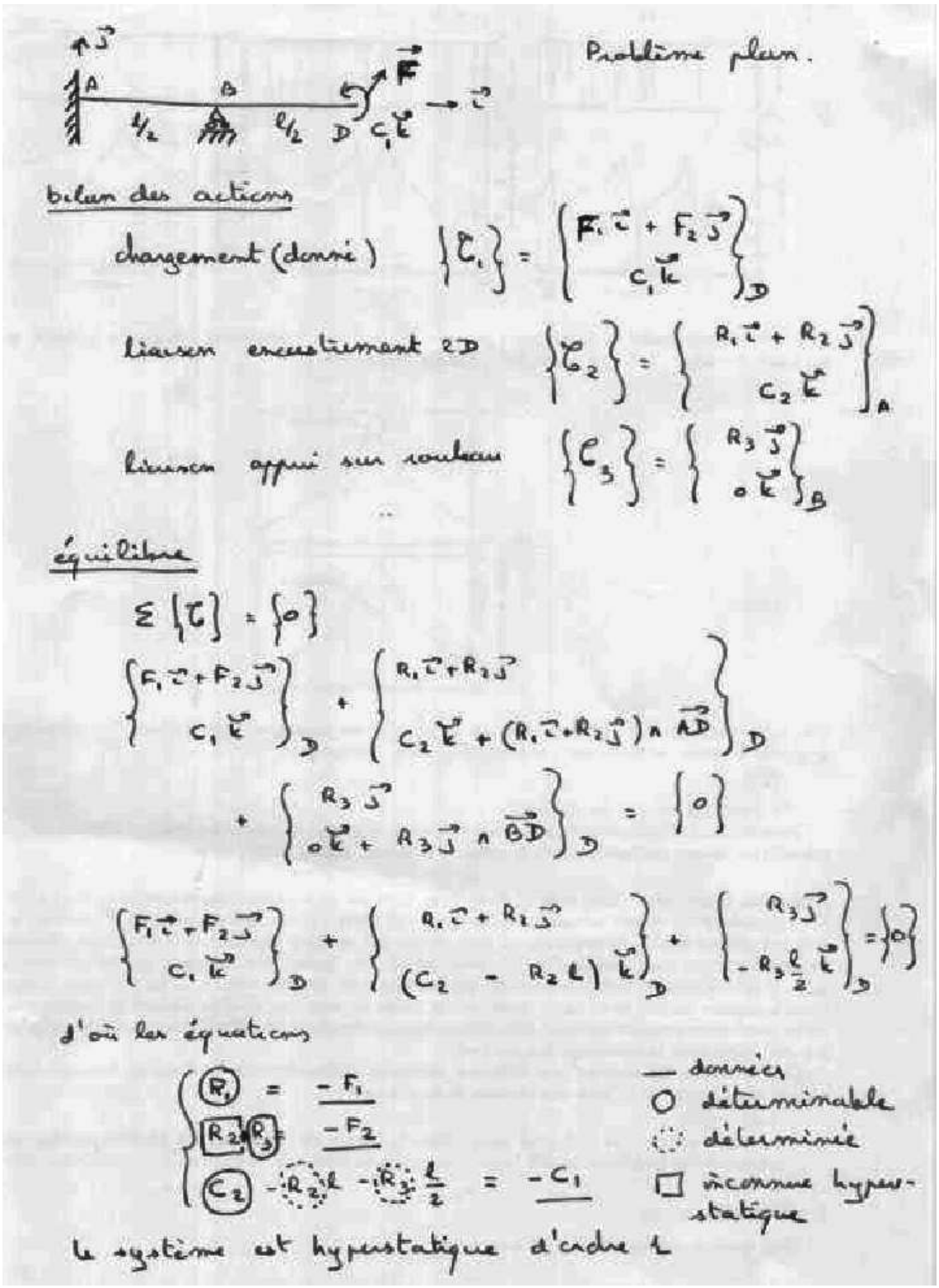

FIGURE 2.9 – Détermination du degré d'hyperstatisme pour un système 2D.

L'exemple de détermination du degré d'hyperstatisme d'un système bidimensionnel est présenté figure 2.9. On remarquera que l'équilibre est écrit au point D, mais qu'il aurait pu être écrit en un autre point, les équations qui auraient alors été obtenues seraient une combinaison linéaire des équations présentées dans l'exemple. L'inconnue hyperstatique choisie est l'inconnue R_2. Il aurait été possible de choisir R_3 ou C_2. Quelque soit ce choix, le nombre d'inconnues hyperstatique reste de 1.

Système isostatique associé On appelle système isostatique associé, le système identique géométriquement, mais dont les liaisons aux points où des inconnues hyperstatiques ont été choisies, doivent être modifiées :

1. si l'inconnue hyperstatique est une force dans la direction $\vec{i}$, le degré de liberté associé, la translation dans la direction $\vec{i}$, est libérée. La liaison est donc remplacée par la liaison qui bloque les mêmes degrés de liberté sauf ce degré de liberté. Par exemple, si le problème est tridimensionnel, une liaison encastrement, sera transformée en une liaison glissière d'axe $\vec{i}$. Si le problème dans le plan $(A,\vec{i},\vec{j})$, une liaison appuis simple sera remplacée par une liaison appuis sur rouleau de normale $\vec{j}$.
2. si l'inconnue hyperstatique est un couple dans la direction $\vec{i}$, le degré de liberté associé, la rotation dans la direction $\vec{i}$, est libérée. La liaison est donc remplacée par la liaison qui bloque les mêmes degrés de liberté sauf ce degré de liberté. Par exemple, si le problème est tridimensionnel, une liaison encastrement, sera transformée en une liaison pivot d'axe $\vec{i}$.

Ce système isostatique associé est considé comme chargé par

1. le même chargement extérieur que le système initial,

2. auquel on ajoute les inconnues hyperstatiques, qui sont alors considérées comme un chargement connu.

Equation associée à une inconnue hyperstatique Le problème isostatique associé peut donc être résolu complètement en fonction des données de chargement et des inconnues hyperstatiques. Appelons cette solution *solution 1*.

Pour retrouver le problème initial, l'inconnue hyperstatique assurait que le déplacement associé à celle-ci était nul. Il faut donc rajouter une équation cinématique par inconnue hyperstatique :

1. si l'inconnue hyperstatique est une force $R\vec{i}$ au point B, le déplacement dans cette direction en ce point doit être nul : $\vec{u}_B.\vec{i} = 0$.
2. si l'inconnue hyperstatique est un couple $C\vec{i}$ au point B, la rotation dans cette direction en ce point doit être nulle : $\breve{\omega}_B.\vec{i} = 0$.

Ces équations supplémentaires, fournissent des relations entre les inconnues hyperstatiques et les chargements. Elle permettent donc de déterminer les inconnues hyperstatiques en fonction du chargement.

La solution complète du problème qui vérifie les conditions aux limites du problème de départ, exprimée en fonction uniquement du chargement du problème de départ, est alors connue en remplacant les inconnues hyperstatiques par leur expressions en fonction du chargement dans la solution 1.

Complément vidéo Pour un complément d'information, je vous invite à visionner les vidéos faq003 et faq006 disponibles sur http ://umtice.univ-lemans.fr/course/view.php ?id=850.

Assimilation Pour vérifier que vous avez assimilé ce paragraphe, je vous invite à obtenir les brevets 013, 014, 015, 016, 091, 092, 800, 801 et 802

Si vous avez des difficultés, je vous invite à contacter le référent du brevet correspondant, dont le mél est disponible sur http ://umtice.univ-lemans.fr/course/view.php ?id=850.

Statique des poutres

De la ceinture
jaune
...
à la ceinture
orange.

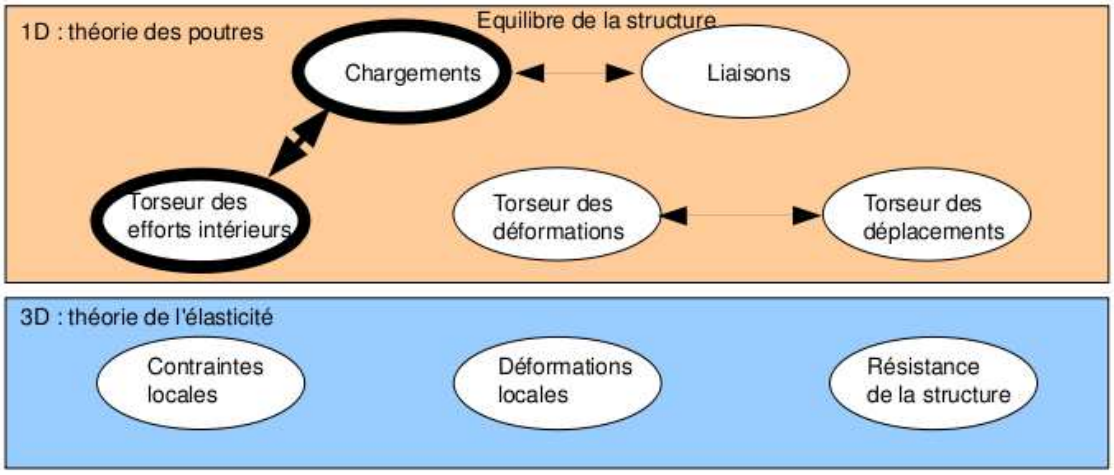

FIGURE 2.10 – Les concepts utiles à la détermination du degré d'hyperstatisme et des réactions aux liaisons.

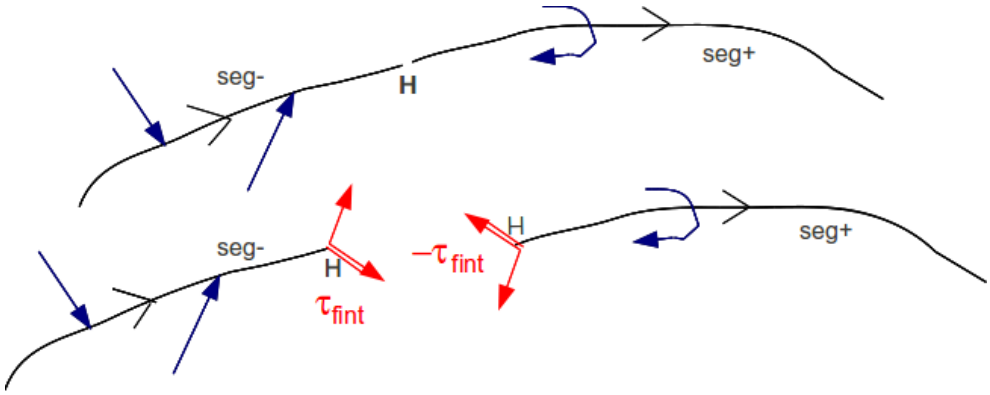

FIGURE 2.11 – Définition du torseur des efforts intérieurs.

2.3.4 Efforts intérieurs

Calcul du torseur des efforts intérieurs

Ce paragraphe concerne les étapes mises en gras dans le synopsis figure 2.10.

Dans ce cours, pour le torseur des efforts intérieurs, la résultante sera notée $\vec{R}_{int}$, le moment sera noté $\check{M}_{int}$.

On oriente la poutre. Soit le point H d'abscisse s. On notera $seg+$ la demi poutre dont les abscisses sont supérieures à s. On notera $seg-$ la demi poutre dont les abscisses sont inférieures à s.

Si le paramétrage est donné, on veillera pour la simplicité des calculs, à orienter la poutre dans le même sens que les paramètres sont croissants (s croissants ou θ croissant).

Prenons comme définition que le torseur des efforts intérieur représente les actions de la partie seg+ sur la partie seg- (voir figure 2.11).

Si l'on isole le segment seg-, celui-ci est sollicité par des torseurs extérieurs (de chargement ou de liaison) sur le segment seg- et par le torseur des efforts intérieurs. Ce segment étant à l'équilibre, la somme des torseurs doit être nulle, donc on obtient l'égalité,

$$\{\tau_{eff.int.}\} = -\sum_{seg-} \{\tau_{ext \to seg-}\}. \tag{2.17}$$

Nous aurions aussi pu isoler le segment seg +. Celui-ci est sollicité par des torseurs extérieurs (de chargement ou de liaison) sur le segment seg+ et par un torseur qui est l'opposé du torseur des

efforts intérieurs par le principe d'action et de réaction. Nous faisons ici l'hypothèse qu'au point de coupure H il n'y a pas de force concentrée. Ce segment étant à l'équilibre, la somme des torseurs doit être nulle, donc on obtient l'égalité,

$$\{\tau_{eff.int.}\} = \sum_{seg+} \{\tau_{ext \to seg+}\}. \tag{2.18}$$

On note donc que nous disposons à chaque fois de deux manières de calculer le torseur des efforts intérieurs, en utilisant soit la partie seg+ soit la partie seg-. Les deux méthodes donnent le même résultat, car la poutre, dans sa globalité seg+ U seg- est en équilibre. C'est à vous de choisir le segment qui implique le moins de calcul. Par exemple, si sur l'un des segments il y a des liaisons et des chargements, et sur l'autre que des chargements (par définition connus), c'est ce dernier segment qu'il faut utiliser car cela vous évite d'avoir à calculer les inconnues aux liaisons, et donc de faire l'équilibre global de la structure, déterminer son degré d'hyperstatisme, and so on....

En général, la connaissance du torseur des efforts intérieurs est nécessaire sur l'ensemble de la poutre. Plusieurs cas doivent être étudiés en faisant varier le point H, car lorsque s croît, à chaque passage d'un chargement, le torseur de chargement passe du segment seg+ au segment seg-.

• **Erreur classique** : Si vous oubliez de définir l'orientation de la poutre par une phrase ("La poutre est orientée de A vers D") ou par une flèche sur le dessin du système, alors, le correcteur ne pourra être sûr que votre démarche est correcte : cela peut entraîner un échec à la tentative de ceinture.

Exemple Dans le premier exemple (figure 2.12, le calcul du torseur des efforts intérieurs ne nécessite pas la détermination des inconnues aux liaisons. On remarquera dans cet exemple que deux cas sont à étudier en fonction de la position du point H.

Composantes du torseur des efforts intérieurs La détermination du torseur des efforts intérieurs en un point H est généralement faite dans le repère global $(O,\vec{i},\vec{j},\vec{k})$. Son expression peut même être donnée en un point différent de H. Néanmoins, si le type de sollicitation vous est demandé, et c'est toujours le cas, il est nécessaire

1. d'exprimer ce torseur au point H
2. de l'exprimer dans le repère local au point H qui prenne en compte l'orientation locale de la poutre et de la forme de sa section droite.

En effet, si par exemple le torseur des efforts intérieur comporte une force $F\vec{j}$ la réponse en déformation de la poutre sera différente si la direction $\vec{j}$ est parallèle à la fibre moyenne ou perpendiculaire.

Soit $(H,\vec{x},\vec{y},\vec{z})$ le repère local tel que,
— $H\vec{x}$ tangent à la fibre moyenne,
— $H\vec{y}$ et $H\vec{z}$ axes principaux de la section droite,

$$\{\tau_H\} = \left\{ \begin{array}{c} \vec{R} \\ \breve{M} \end{array} \right\} = \left\{ \begin{array}{c} N\vec{x} + T_y\vec{y} + T_z\vec{z} \\ M_x\breve{x} + Mf_y\breve{y} + Mf_z\breve{z} \end{array} \right\}_H, \tag{2.19}$$

avec,
— N : effort normal,
— T_y : effort tranchant suivant la direction $\vec{y}$,
— T_z : effort tranchant suivant la direction $\vec{z}$,
— M_x : moment de torsion,
— Mf_y : moment fléchissant autour de l'axe $H\breve{y}$,
— Mf_z : moment fléchissant autour de l'axe $H\breve{z}$.

On écrira donc le torseur des efforts intérieurs, au point H et dans ce repère local, afin de pouvoir identifier les types de sollicitation que la poutre subit.

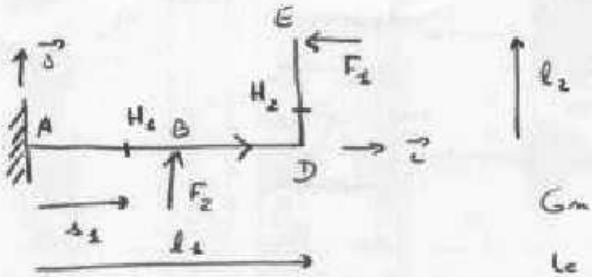

Posons

$\overrightarrow{AH_1} = s_1 \vec{i}$

$\overrightarrow{AH_2} = s_2 \vec{i} + s_3 \vec{j}$

$\overrightarrow{AB} = l_1/2 \, \vec{i}$

On oriente la poutre de A vers E.

Le problème est plan.

* Calcul du torseur des efforts intérieurs en H_2

$$\left\{\mathcal{T}_{\text{eff int}_{H_2}}\right\} = + \sum_{\text{seg}+} \left\{\mathcal{T}_{\text{ext}}\right\}$$

$$= \left\{\begin{matrix} -F_1 \vec{i} \\ \vec{0} \end{matrix}\right\}_E$$

$$= \left\{\begin{matrix} -F_1 \vec{i} \\ \vec{0} + (-F_1 \vec{i}) \wedge \overrightarrow{EH_2} \end{matrix}\right\}_{H_2}$$

$$= \left\{\begin{matrix} -F_1 \vec{i} \\ F_1 (l_2 - s_3) \vec{k} \end{matrix}\right\}_{H_2}$$

* Calcul du torseur des efforts intérieurs en H_1

$$\left\{\mathcal{T}_{\text{eff int}_{H_1}}\right\} = + \sum_{\text{seg}+} \left\{\mathcal{T}_{\text{ext}}\right\}$$

$$= \left\{\begin{matrix} -F_1 \vec{i} \\ \vec{0} \end{matrix}\right\}_E + \left\{\begin{matrix} F_2 \vec{j} \\ \vec{0} \end{matrix}\right\}_B$$

$$= \left\{\begin{matrix} -F_1 \vec{i} \\ -F_1 \vec{i} \wedge \overrightarrow{EH_1} \end{matrix}\right\}_{H_1} + \left\{\begin{matrix} F_2 \vec{j} \\ F_2 \vec{j} \wedge \overrightarrow{BH_1} \end{matrix}\right\}_{H_1}$$

$$= \left\{\begin{matrix} -F_1 \vec{i} \\ F_1 l_2 \vec{k} \end{matrix}\right\}_{H_1} + \left\{\begin{matrix} F_2 \vec{j} \\ F_2 \left(\frac{l_1}{2} - s_1\right) \vec{k} \end{matrix}\right\}_{H_1}$$

$$= \left\{\begin{matrix} -F_1 \vec{i} + F_2 \vec{j} \\ F_1 l_2 + F_2 \left(\frac{l_1}{2} - s_1\right) \vec{k} \end{matrix}\right\}_{H_1}$$

FIGURE 2.12 – Exemple de détermination du torseur des efforts intérieurs pour un système 2D.

Exemple Si l'on reprend le cas tridimensionnel précédemment traité, la détermination des composantes

— au point H_1 donne un effort normal $N_1 = -F_1$, un effort tranchant dans la direction $\vec{y}$ $T_{y1} = F_2$, et un moment fléchissant autour de l'axe H$\vec{z}$ $M_{fz1} = F_1(l_2) + F_2(l_1/2 - s_1)$. En effet, repère local et global sont confondus : $\vec{x} = \vec{i}$,$\vec{y} = \vec{j}$ et $\vec{z} = \vec{k}$.

— au point H_2 compris entre B et D, donne un effort normal $N_2 = -F_1$, et un moment fléchissant autour de l'axe H$\vec{z}$ $M_{fz2} = F_1 l_2$. En effet, repère local et global sont confondus.

— au point H_2 compris entre D et E, donne un effort tranchant dans la direction $\vec{y}$ $T_{y2} = F_1$, et un moment fléchissant autour de l'axe H$\vec{z}$ $M_{fz2} = F_1(l_2 - s_3)$. En effet, repère local et global ne sont plus confondus : $\vec{x} = \vec{j}$, $\vec{y} = -\vec{i}$ et $\vec{z} = \vec{k}$.

• **Erreur classique** : Pour déterminer les composantes d'un torseur des efforts intérieurs, il ne faut pas oublier avant identification, d'exprimer ce torseur dans le repère local au point H.

• **Erreur classique** : Il ne faut pas confondre le moment M à une liaison, et un moment fléchissant M_f ou de torsion M_x : l'un traduit les efforts et moments transmissibles (qui peuvent être exprimés dans n'importe quel repère), l'autre des efforts et moments à l'intérieur de la poutre (qui ne peuvent être exprimés que dans le repère local au point H de cette poutre.)

• **Erreur classique** : Les composantes du torseur des efforts intérieurs doivent être exprimées en fonction des chargements et des inconnues hyperstatiques. Si vous les laissez en fonction des inconnues aux liaisons, vous ne trouverez pas les contraintes, déplacements et rotations en fonction du chargement.

Assimilation Pour vérifier que vous avez assimilé ce paragraphe, je vous invite à obtenir les brevets 002, 005, 018, 001 et 803.

Si vous avez des difficultés, je vous invite à contacter le référent du brevet correspondant, dont le mél est disponible sur http ://umtice.univ-lemans.fr/course/view.php ?id=850.

Equations d'équilibre

Elles ne sont pas vues dans ce cours bien que figurant dans le second tableau du paragraphe 2.3.1. Elles ne sont pas indispensables à la résolution de problème. Référez-vous à la bibliographie.

Statique des poutres

De la ceinture
orange
...
aux ceintures
verte et bleue.

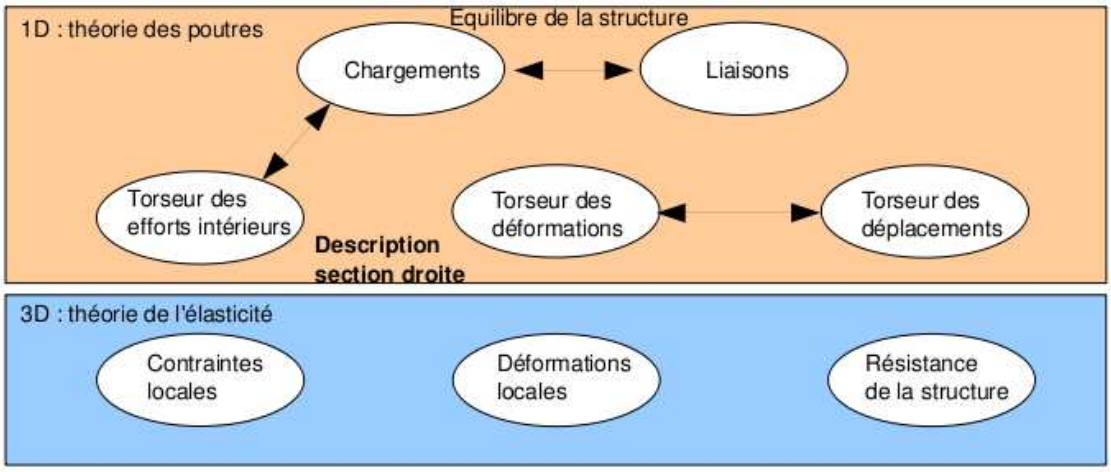

FIGURE 2.13 – Les concepts utiles à la détermination à venir de la loi de comportement de la fibre moyenne.

2.3.5 Description de la section droite

Ce paragraphe concerne les étapes mises en gras dans le synopsis figure 2.13.

La théorie des poutres n'utilisant que la fibre moyenne, il est nécessaire d'associer à cette fibre moyenne des grandeurs décrivant la section droite.

• **Erreur classique :** Attention aux unités ! Les intégrales sont effectuées sur des surfaces et non des volumes (comme dans le cas du cours de mécanique générale), et la masse volumique n'apparaît pas (comme dans le cas du cours de mécanique générale).

Moment statique d'une aire plane

Si la section droite est notée S, et δ la distance entre un point M de cette section droite et une droite Δ appartenant au plan de la section droite,

$$m_\Delta = \int\int_S \delta \, dS. \tag{2.20}$$

est le moment statique de cette section par rapport à la droite Δ. Elle est homogène à une longueur^3.

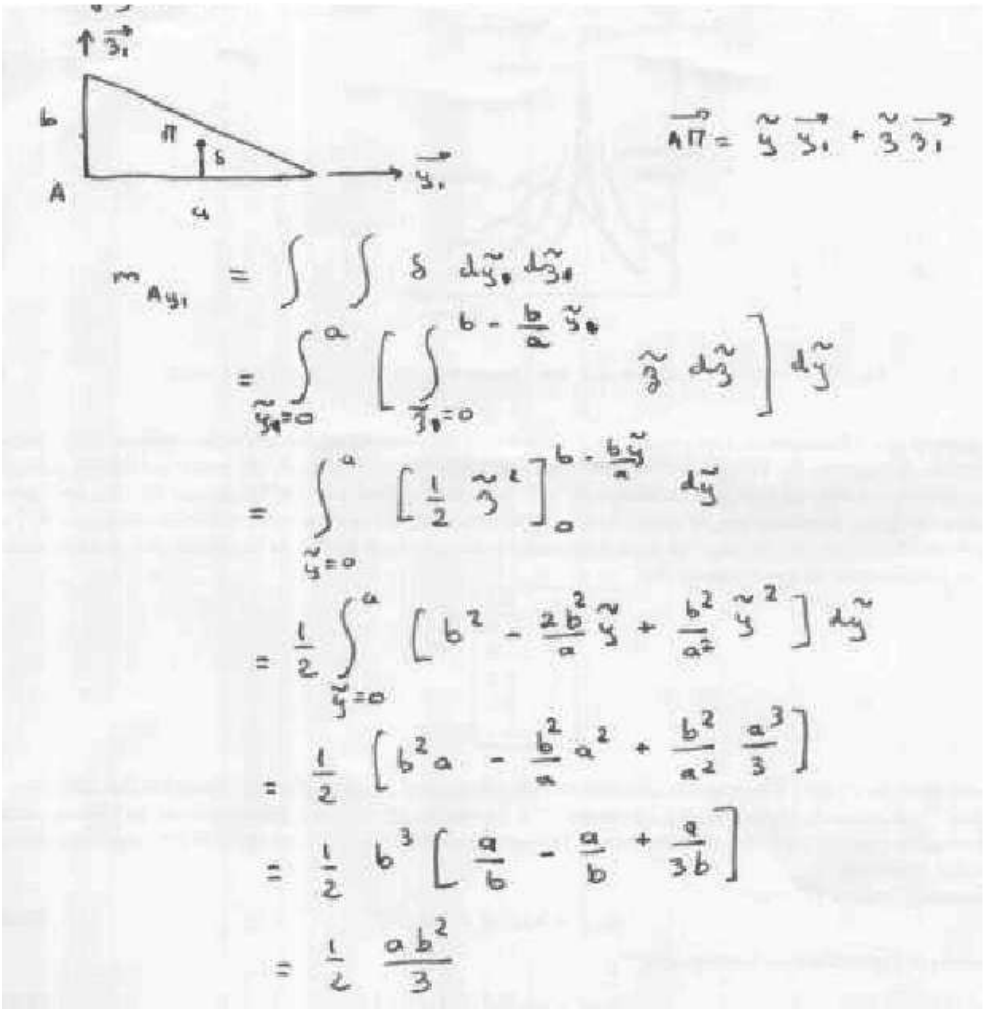

FIGURE 2.14 – Exemple de détermination du moment statique d'une section droite triangulaire.

Un exemple de calcul de moment statique est fait figure 2.14.

Complément vidéo Pour un complément d'information, je vous invite à visionner la vidéo faq005 disponible sur http ://umtice.univ-lemans.fr/course/view.php ?id=850.

Barycentre

Si d_H est la distance entre le barycentre de la section droite et la droite Δ appartenant au plan de la section droite, et S l'aire de la secion droite, alors :

$$d_H = \frac{m_\Delta}{S}. \tag{2.21}$$

Le distance est homogène à une longueur (Si ! Si ! N'est-ce pas formidable ?).

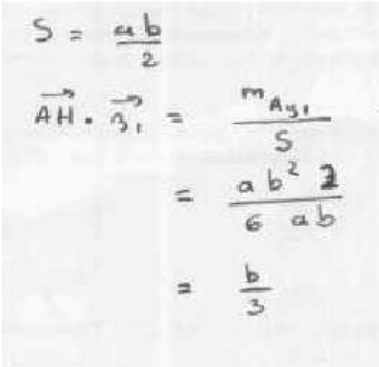

FIGURE 2.15 – Exemple de détermination du barycentre d'une section droite triangulaire.

Moment quadratique - rayon de giration - produit quadratique d'une aire plane

Un exemple de calcul du barycentre est fait figure 2.15.

• **Erreur classique :** Ne pas confondre le barycentre H d'une section avec le centre de gravité G de la poutre complète. Ils ne sont pas confondus pour une poutre faite en deux matériaux de masse volumique différentes dans l'épaisseur (par exemple un bilame).

Le moment quadratique par rapport à une droite Δ appartenant au plan de la section droite

$$I_\Delta = \int\int_S \delta^2 \, dS, \tag{2.22}$$

est homogène à une longueur^4. Ce terme apparaîtra dans la loi de comportement en flexion : plus le point est éloigné de la fibre moyenne, plus il sera sollicité (proportionalité à δ) et plus sa sollicitation créera un moment (à nouveau proportionalité à δ) : d'où le terme en δ^2. A aire de section droite S constante, plus la matière est loin de la fibre moyenne, plus le moment quadratique est grand.

Si la section droite est notée S, δ la distance entre un point M de cette section droite et une droite Δ appartenant au plan de la section droite, et δ' la distance entre un point M de cette section droite et une droite Δ' appartenant au plan de la section droite, le produit quadratique de cette section par rapport aux deux axes δ et δ' est donné par

$$I_{\Delta\Delta'} = -\int\int_S \delta \, \delta' \, dS, \tag{2.23}$$

qui est homogène à une longueur^4.

A l'aide de ces grandeurs, on peut construire le tenseur quadratique de la section droite. Par exemple, par rapport aux deux droites $H\vec{y}_1$ et $H\vec{z}_1$ avec $\vec{y}_1$ et $\vec{z}_1$ deux directions orthogonales entre elles, on obtient,

$$\bar{\bar{I}}_H = \begin{bmatrix} I_{Hy_1} & I_{Hy_1z_1} \\ I_{Hy_1z_1} & I_{Hz_1} \end{bmatrix}_{(\vec{y}_1,\vec{z}_1)\otimes(\vec{y}_1,\vec{z}_1)}. \tag{2.24}$$

Les axes principaux d'une section droite, sont les deux axes $H\vec{y}$ et $H\vec{z}$ tels que les termes hors diagonale de ce tenseur sont nuls :

$$\bar{\bar{I}}_H = \begin{bmatrix} I_{Hy} & 0 \\ 0 & I_{Hz} \end{bmatrix}_{(\vec{y},\vec{z})\otimes(\vec{y},\vec{z})}. \tag{2.25}$$

Pour la diagonalisation d'une matrice, veuillez consulter vos cours de math ou [10].

Exemple Les calculs d'un moment quadradratique et d'un produit quadratique d'une section triangulaire par rapport à deux droites passant par son barycentre sont détaillés figures 2.16 et 2.17. Le calcul des directions principales et de l'expression du tenseur d'inertie dans cette base est donnée ci-dessous.

Si l'on prend comme dimensions de la section triangulaire $a = 3$ mm et $b = 2$ mm, le programme scilab (demo09.sce) suivant donne A la matrice associée au tenseur d'inertie dans la base $(\vec{y}_1, \vec{z}_1) \otimes (\vec{y}_1, \vec{z}_1)$, $A2$ la matrice associée au tenseur d'inertie dans la base $(\vec{y}, \vec{z}) \otimes (\vec{y}, \vec{z})$ et X les vecteurs directeurs (en colonne) des deux directions principales.

```
//demo09.sce avec scilab
a=3 ;b=2 ;
iyy=a*b∧3/36 ;izz=b*a∧3/36 ;iyz=a∧2*b∧2/72 ;izy=iyz ;
A=[iyy,iyz ;izy,izz] ;
A
[A2,X]=bdiag(A) ;
A2
X
```

Ceci fournit les résultats :

$$\bar{\bar{I}}_H = \begin{bmatrix} 0.67 & 0.5 \\ 0.5 & 1.5 \end{bmatrix}_{(\vec{y}_1,\vec{z}_1)\otimes(\vec{y}_1,\vec{z}_1)} \mathsf{mm}^4. \tag{2.26}$$

$$\bar{\bar{I}}_H = \begin{bmatrix} 0.43 & 0 \\ 0 & 1.73 \end{bmatrix}_{(\vec{y},\vec{z})\otimes(\vec{y},\vec{z})} \mathsf{mm}^4. \tag{2.27}$$

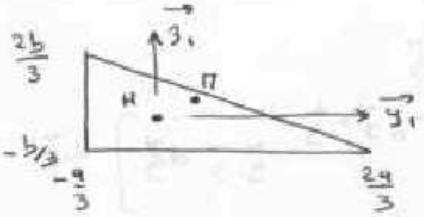

$$\overrightarrow{HM} = \tilde{y}\,\vec{y_1} + \tilde{z}\,\vec{z_1}$$

$$I_{Hy_1} = \iint_S \tilde{z}^2 \, d\tilde{y}\, d\tilde{z}$$

$$= \int_{\tilde{y}=-\frac{a}{3}}^{\frac{2a}{3}} \left[\int_{\tilde{z}=-\frac{b}{3}}^{-\frac{b}{a}\tilde{y}+\frac{b}{3}} \tilde{z}^2 \, d\tilde{z} \right] d\tilde{y}$$

car l'équation de la droite est donnée par

$$z_n = p\,\tilde{y} + c \quad \text{avec} \quad \begin{cases} \frac{2b}{3} = p\left(-\frac{a}{3}\right) + c \\ -\frac{b}{3} = p\left(\frac{2a}{3}\right) + c \end{cases}$$

soit $\frac{2b}{3} + \frac{b}{3} = p\left(-\frac{a}{3} - \frac{2a}{3}\right)$

d'où $p = -\frac{b}{a}$

et $c = \frac{2b}{3} + \frac{a}{3}p$

$= \frac{2b}{3} - \frac{a}{3}\frac{b}{a}$

$= \frac{b}{3}$

$I_{y_1} = \frac{ab^3}{36}$ (merci mamma!)

FIGURE 2.16 – Exemple de détermination d'un moment quadratique d'une section droite triangulaire.

$$I_{H_{y_1 z_1}} = -\iint_S \tilde{y}\tilde{z}\, d\tilde{y}\, d\tilde{z}$$

$$= -\int_{\tilde{y}=-\frac{a}{3}}^{2a/3} \left[\int_{\tilde{z}=-\frac{b}{3}}^{-\frac{b}{a}\tilde{y}+\frac{b}{3}} \tilde{y}\tilde{z}\, d\tilde{z} \right] d\tilde{y}$$

$$= \frac{a^2 b^2}{72} \quad \text{(merci maximum !)}$$

FIGURE 2.17 – Exemple de détermination d'un produit quadratique d'une section droite triangulaire.

$$\vec{y} = -0.91\vec{y}_1 + 0.42\vec{z}_1, \tag{2.28}$$

$$\vec{z} = -0.42\vec{y}_1 - 0.91\vec{z}_1. \tag{2.29}$$

Les deux vecteurs sont bien de norme 1. On remarquera dans ce cas que les direction principales ne sont pas parallèles à l'un des bords de la surface considérée. Les valeurs de moments quadratiques autour des deux axes principaux d'inertie sont les deux valeurs extrêmes (minimale et maximale) lorsque la base d'expression du tenseur d'inertie tourne autour de l'axe $H\vec{x}$.

Assimilation Pour vérifier que vous avez assimilé ce paragraphe, je vous invite à obtenir la partie du brevet 006 associée au moment quadratique et le brevet 093.

Si vous avez des difficultés, je vous invite à contacter le référent du brevet correspondant, dont le mél est disponible sur http ://umtice.univ-lemans.fr/course/view.php ?id=850.

moment polaire

Si la section droite est notée S, la normale à cette section $\vec{x}$ (tangent à la fibre moyenne), et δ la distance entre un point M de cette section droite et la droite H$\vec{x}$, alors le moment polaire par rapport à l'axe $H\vec{x}$

$$I_0 = \int\int_S \delta^2\, dS. \tag{2.30}$$

a la dimension d'une longueur[4].

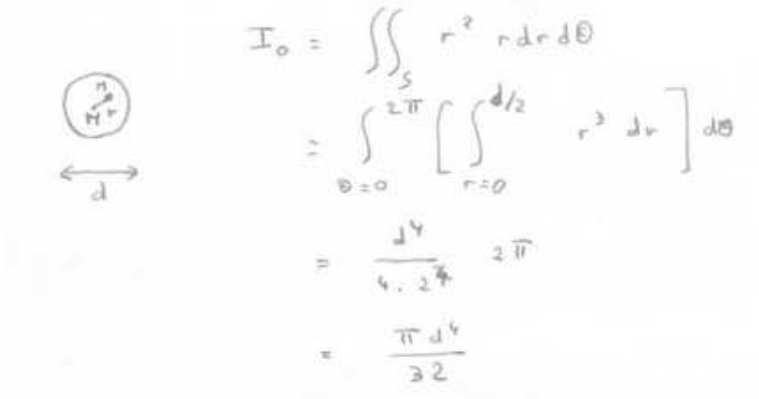

FIGURE 2.18 – Exemple de détermination d'un moment polaire d'une section droite circulaire.

exemple Le calcul du moment polaire d'une section circulaire est détaillé figure 2.18.

• **Erreur classique :** Ne pas confondre moment quadratique et moment d'inertie. Ils ne sont pas homogènes entre eux !

• **Erreur classique :** Ne pas confondre produit quadratique et produit d'inertie. Ils ne sont pas homogènes entre eux !

Complément vidéo Pour un complément d'information, je vous invite à visionner la vidéo faq007 disponible sur http ://umtice.univ-lemans.fr/course/view.php ?id=850.

2.3.6 Annexe 1

Assimilation Pour vérifier que vous avez assimilé ce paragraphe, nous vous invitons à obtenir les brevets 040 et 094.

Si vous avez des difficultés, je vous invite à contacter le référent du brevet correspondant, dont le mél est disponible sur http ://umtice.univ-lemans.fr/course/view.php ?id=850.

2.4 Lois de comportement de la poutre

Ce paragraphe concerne les étapes mises en gras dans le synopsis figure 2.20.

2.4.1 Objectif

En l'état actuel, vous savez calculer le torseur des efforts intérieurs en tout point d'une poutre en fonction du chargement et d'éventuelles inconnues hyperstatiques. Deux types de démarche peuvent alors vous être demandées :

1. calculer les déplacements et rotations de sections droite en certains points de la poutre
2. calculer les contraintes maximales dans la poutre pour déterminer si les limites d'élasticité du matériau constitutif de la poutre ne sont pas dépassées.

La première démarche nécessite à partir des torseurs d'efforts intérieurs, de calculer les torseurs de déformation, puis le champs de déplacement et de rotation des points de la fibre moyenne. Ces calculs peuvent être fait en restant dans une description 1D si l'on connait la relation entre les composantes du torseur des déformations et les composantes du torseur des efforts intérieurs. Pour démontrer ces relations il faut passer (voir figure 2.20) par une description locale 3D des déformations et contraintes engendrées en un point P de la section droite distant du point H de la fibre moyenne par un vecteur tel que $\vec{HP} = \tilde{y}\vec{y} + \tilde{z}\vec{z}$. Ces relations appelées *loi de comportement de la poutre* dépendent des hypothèses de cinématique prises dans la section droite. C'est pourquoi, nous étudirons 3 cas. Ces trois cas sont illustrés sur une poutre en flexion représentée figure 2.21.

2.4.2 1ère cinématique

description de la cinématique

Le plan normal suit le torseur en H' sans se déformer dans le plan. On peut alors calculer le déplacement du point P' par rapport au point P (voir figure 2.22). On considère le torseur des déformations connu. La section droite passant par H' subit un mouvement de corps solide, donc les torseurs de déplacement sont les mêmes pour tous les points de la section droite.

Profils	Dimensions						Masse par mètre M	Section A	Surface de peinture		Caractéristiques rapportées à l'axe neutre									Moment d'inertie de torsion J	Module de raideur d	Profils
	h	b	a	e	r	Partie droite de l'âme h_1					I_x	$\frac{I_x}{v_x}$	i_x	Moment statique S	Distance des centres	η_x	I_y	$\frac{I_y}{v_y}$	i_y			
	mm	mm	mm	mm	mm	mm	kg	cm²	m²/m	m²/t	cm⁴	cm³	cm	cm³	cm		cm⁴	cm³	cm	cm⁴	cm	
80	80	46	3,8	5,2	5	60	6,0	7,64	0,329	54,8	80,1	20,0	3,24	11,6	6,9	3,33	8,49	3,69	1,05	0,70	0,299	80
100	100	55	4,1	5,7	7	75	8,1	10,3	0,401	49,5	171	34,2	4,07	19,7	8,7	4,22	15,9	5,79	1,24	1,10	0,313	100
120	120	64	4,4	6,3	7	93	10,4	13,2	0,474	45,6	318	53,0	4,90	30,4	10,5	5,10	27,7	8,65	1,45	1,71	0,336	120
140	140	73	4,7	6,9	7	112	12,9	16,4	0,550	42,6	541	77,3	5,74	44,2	12,2	5,99	44,9	12,3	1,65	2,54	0,359	140
160	160	82	5,0	7,4	9	127	15,8	20,1	0,622	39,4	869	109	6,58	61,9	14,0	6,90	68,3	16,7	1,84	3,53	0,379	160
180	180	91	5,3	8,0	9	146	18,8	23,9	0,698	37,1	1 317	146	7,42	83,2	15,9	7,76	101	22,2	2,05	4,90	0,404	180
200	200	100	5,6	8,5	12	159	22,4	28,5	0,768	34,3	1 943	184	8,26	110	17,6	8,66	142	28,5	2,24	6,46	0,425	200
220	220	110	5,9	9,2	12	178	26,2	33,4	0,848	32,4	2 772	252	9,11	143	19,4	9,62	205	37,3	2,48	8,86	0,460	220
240	240	120	6,2	9,8	15	190	30,7	39,1	0,921	30,0	3 892	324	9,97	183	21,2	10,55	284	47,3	2,69	11,60	0,490	240
270	270	135	6,6	10,2	15	220	36,1	45,9	1,04	28,8	5 790	429	11,2	239	24,2	11,88	420	62,2	3,02	14,93	0,510	270
300	300	150	7,1	10,7	15	249	42,2	53,8	1,16	27,5	8 356	557	12,5	314	26,6	13,20	604	80,5	3,35	19,47	0,535	300
330	330	160	7,5	11,5	18	271	49,1	62,6	1,25	25,5	11 770	713	13,7	402	29,3	14,52	788	98,5	3,55	25,70	0,558	330
360	360	170	8,0	12,7	18	299	57,1	72,7	1,35	23,6	16 270	904	15,0	510	31,9	15,83	1 043	123	3,79	36,20	0,600	360
400	400	180	8,6	13,5	21	331	66,3	84,5	1,47	22,2	23 130	1 160	16,5	654	35,4	17,50	1 318	146	3,95	46,80	0,607	400
450	450	190	9,4	14,6	21	379	77,6	98,8	1,61	20,7	33 740	1 500	18,5	849	39,7	19,33	1 676	176	4,12	63,80	0,616	450
500	500	200	10,2	16,0	21	426	90,7	116	1,74	19,2	48 200	1 930	20,4	1 100	43,9	21,28	2 142	214	4,31	89,00	0,640	500
550	550	210	11,1	17,2	24	468	106	134	1,88	17,7	67 120	2 440	22,3	1 390	48,2	23,02	2 668	254	4,45	118,4	0,657	550
600	600	220	12,0	19,0	24	514	122	156	2,02	16,6	92 080	3 070	24,3	1 760	52,4	25,16	3 387	308	4,66	166,2	0,697	600

poutrelles IPE

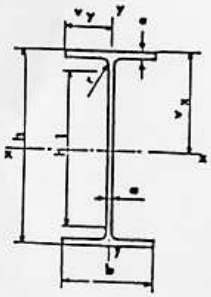

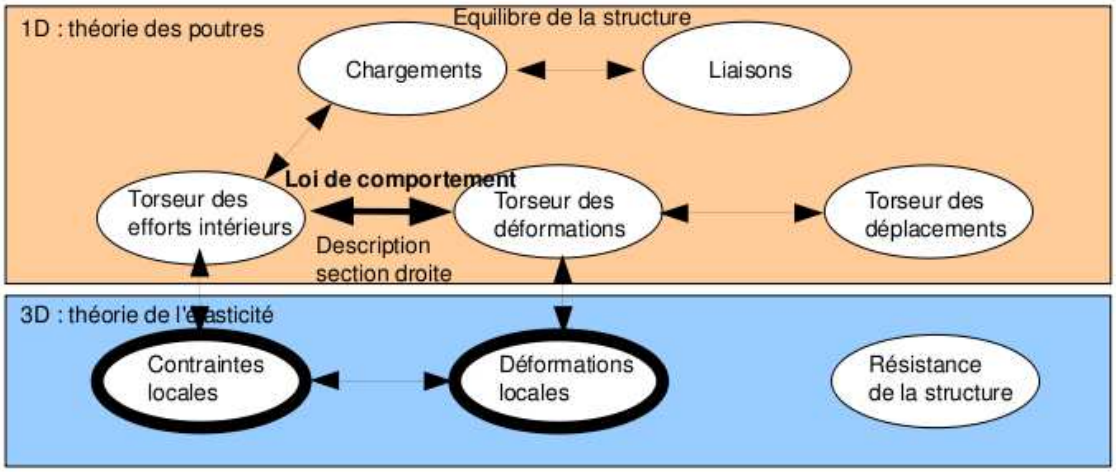

FIGURE 2.20 – Les concepts utiles à la détermination à venir de la loi de comportement de la fibre moyenne.

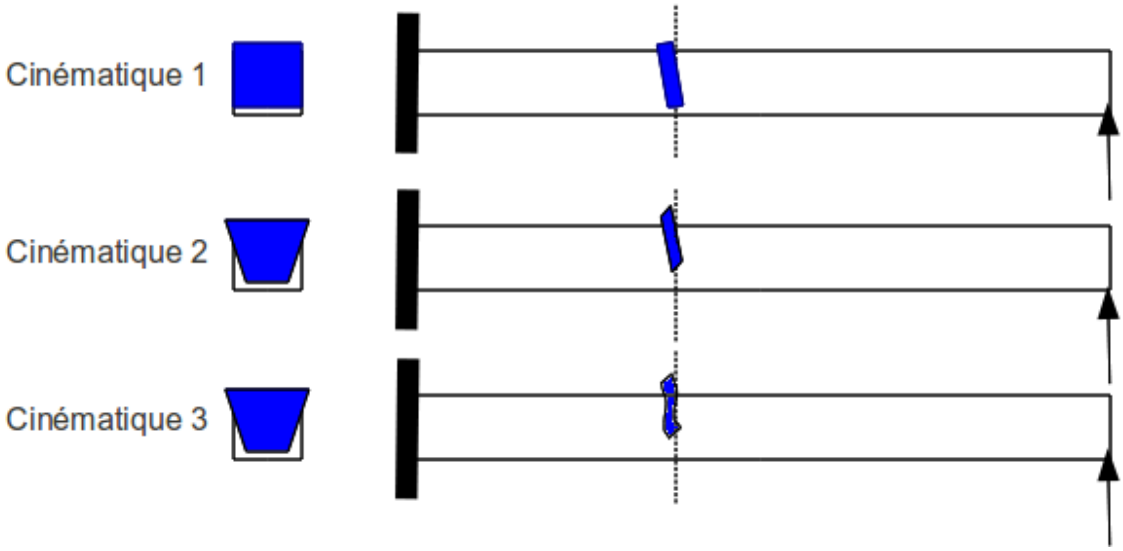

FIGURE 2.19 – Un exemple de caractéristiques d'une section droite.

FIGURE 2.21 – Les trois cinématiques des sections droites envisagées, illustrées dans le cas d'une poutre de section droite rectangulaire, sollicitée en flexion et effort tranchant.

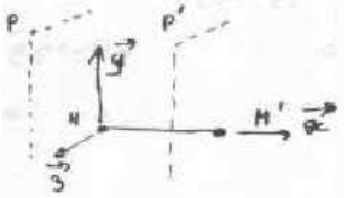

$$\left.\begin{array}{l}\overrightarrow{HH'} = ds\,\vec{x} \\ \overrightarrow{PP'} = ds\,\vec{x}\end{array}\right) \text{ en position initiale}$$

$$\overrightarrow{HP} = \tilde{y}\,\vec{y} + \tilde{z}\,\vec{z}$$

$$\overrightarrow{H'P'} = \tilde{y}\,\vec{y} + \tilde{z}\,\vec{z}$$

$$\left\{\mathcal{D}f\right\}_H = \left\{\begin{array}{l}\alpha_x\,\vec{x} + \alpha_y\,\vec{y} + \alpha_z\,\vec{z} \\ \varepsilon_x\,\vec{x} + \gamma_y\,\vec{y} + \gamma_z\,\vec{z}\end{array}\right\}_H$$

Mouvement de P'

$$\left\{\mathcal{U}_{P'}\right\} = \left\{\mathcal{U}_{H'}\right\}$$

$$= \left\{\mathcal{D}f\right\} ds$$

$$= \left\{\begin{array}{l}\alpha_x\,ds\,\vec{x} + \alpha_y\,ds\,\vec{y} + \alpha_z\,ds\,\vec{z} \\ \varepsilon_x\,ds\,\vec{x} + \gamma_y\,ds\,\vec{y} + \gamma_z\,ds\,\vec{z}\end{array}\right\}_H$$

$$= \left\{\begin{array}{l}\alpha_x\,ds\,\vec{x} + \alpha_y\,ds\,\vec{y} + \alpha_z\,ds\,\vec{z} \\ \varepsilon_x\,ds\,\vec{x} + \gamma_y\,ds\,\vec{y} + \gamma_z\,ds\,\vec{z} + (\alpha_x\,ds\,\vec{x} + \alpha_y\,ds\,\vec{y} \\ \qquad + \alpha_z\,ds\,\vec{z}) \wedge (\tilde{y}\,\vec{y} + \tilde{z}\,\vec{z})\end{array}\right\}_P$$

$$= \left\{\begin{array}{l}\alpha_x\,ds\,\vec{x} + \gamma_y\,ds\,\vec{y} + \gamma_z\,ds\,\vec{z} \\ \vec{x}\,(\varepsilon_x\,ds + \alpha_y\,ds\,\tilde{z} - \alpha_z\,ds\,\tilde{y}) \\ + \vec{y}\,(\gamma_y\,ds - \alpha_x\,ds\,\tilde{z}) \\ + \vec{z}\,(\gamma_z\,ds + \alpha_x\,ds\,\tilde{y})\end{array}\right\}_P$$

d'où
$$\left\{\begin{array}{lll}\vec{v}_{P'}\cdot\vec{x} = \varepsilon_x\,ds + \alpha_y\,ds\,\tilde{z} - \alpha_z\,ds\,\tilde{y} & = v_x \\ \vec{v}_{P'}\cdot\vec{y} = \gamma_y\,ds - \alpha_x\,ds\,\tilde{z} & = v_y \\ \vec{v}_{P'}\cdot\vec{z} = \gamma_z\,ds + \alpha_x\,ds\,\tilde{y} & = v_z\end{array}\right.$$

FIGURE 2.22 – Calcul du déplacement relatif du point P' par rapport au point P.

$$\overline{\overline{\text{grad}}}\,\vec{u} = \begin{bmatrix} u_{x,x} & u_{x,y} & u_{x,z} \\ u_{y,x} & u_{y,y} & u_{y,z} \\ u_{z,x} & u_{z,y} & u_{z,z} \end{bmatrix} (\vec{x},\vec{y},\vec{z}) \otimes (\vec{x},\vec{y},\vec{z})$$

$$= \begin{bmatrix} \varepsilon_x + \alpha_y \tilde{z} - \alpha_z \tilde{y} & -\alpha_z ds & \alpha_y ds \\ \gamma_y - \alpha_x \tilde{z} & 0 & -\alpha_x ds \\ \gamma_z + \alpha_x \tilde{y} & \alpha_x ds & 0 \end{bmatrix} (\quad)\otimes(\quad)$$

$$\overline{\overline{\varepsilon}} = \begin{bmatrix} \varepsilon_x + \alpha_y \tilde{z} - \alpha_z \tilde{y} & \text{sym} & \\ \frac{1}{2}(\gamma_y - \alpha_x \tilde{z} - \alpha_z ds) & 0 & \\ \frac{1}{2}(\gamma_z + \alpha_x \tilde{y} + \alpha_y ds) & 0 & 0 \end{bmatrix} (\quad)\otimes(\quad)$$

FIGURE 2.23 – Calcul du tenseur des déformations pour la cinématique 1.

déformations

On calcule le tenseur des déformations du parallélépipède entre P et P' de cotés $d\tilde{y}$, $d\tilde{z}$, ds (voir figure 2.23). On évalue dans un premier temps le gradient de $\vec{u}$, en notant que $dx = ds$, $dy = d\tilde{y}$ et $dz = d\tilde{z}$.

contraintes

On calcule le tenseur des contraintes nécessaire à l'obtention de ce tenseur des déformations (voir figure 2.24). On utilise pour cela la loi de comportement de l'élasticité tridimensionnelle, qui utilise les coefficients de Lamé μ et λ.

torseur des efforts intérieurs

L'ensemble des contraintes sur les facettes de normale $\vec{x}$ aux points P' de la section droite passant par H', en se cumulant, réalisent les actions du segment seg+ sur le segment seg-. Elles

$$\overline{\overline{\sigma}} = 2\mu\,\overline{\overline{\varepsilon}} + \lambda\,\text{trace}\,\overline{\overline{\varepsilon}}\,\overline{\overline{Id}}$$

$$\overline{\overline{\sigma}} = \begin{bmatrix} (2\mu+\lambda)(\varepsilon_x + \alpha_y \tilde{z} - \alpha_z \tilde{y}) & \text{sym} & \\ \mu(\gamma_y - \alpha_x \tilde{z} - \alpha_z ds) & \lambda(\varepsilon_x + \alpha_y \tilde{z} - \alpha_z \tilde{y}) & \\ \mu(\gamma_z + \alpha_x \tilde{y} + \alpha_y ds) & 0 & \lambda(\varepsilon_x + \alpha_y \tilde{z} - \alpha_z \tilde{y}) \end{bmatrix} (\quad)\otimes(\quad)$$

FIGURE 2.24 – Calcul du tenseur des contraintes pour la cinématique 1..

doivent donc être équivalentes au torseur des efforts intérieurs. Il faut donc faire des intégrales sur la section droite (voir figure 2.25). Comme le point H' est le barycentre de la section droite, les moments statiques sur l'ensemble de la section sont nuls : ceci fait disparaître quelques intégrales. D'autre part, ds pouvant être pris infiniment petit, d'autres intégrales sont négligeables. Pour les termes de moment, apparaissent les moments quadratiques, le moment polaire et les produit quadratiques de la section droite. Ces derniers sont nuls si les axes $\vec{y}$ et $\vec{z}$ sont les directions principales de la sections droite : c'est ce qui est choisi.

écriture matricielle

Les 6 équations précédentes peuvent être écrites sous forme matricielles en faisant apparaître le module de Young E et le coefficient de poisson ν, grâce aux relations 2.3 les liants aux coefficients de Lamé.

$$\begin{bmatrix} N \\ T_y \\ T_z \\ M_x \\ M_{fy} \\ M_{fz} \end{bmatrix} = ... \tag{2.31}$$

$$... \begin{bmatrix} \frac{ES(-1+\nu)}{(1+\nu)(-1+2\,\nu)} & 0 & 0 & 0 & 0 & 0 \\ 0 & \frac{ES}{2(1+\nu)} & 0 & 0 & 0 & 0 \\ 0 & 0 & \frac{ES}{2(1+\nu)} & 0 & 0 & 0 \\ 0 & 0 & 0 & \frac{Ebh\left(b^2+h^2\right)}{2(1+\nu)12} & 0 & 0 \\ 0 & 0 & 0 & 0 & \frac{Ehb^3(-1+\nu)}{12(1+\nu)(-1+2\,\nu)} & 0 \\ 0 & 0 & 0 & 0 & 0 & \frac{Ebh^3(-1+\nu)}{12(1+\nu)(-1+2\,\nu)} \end{bmatrix} \begin{bmatrix} \epsilon_x \\ \gamma_y \\ \gamma_z \\ \alpha_x \\ \alpha_y \\ \alpha_z \end{bmatrix} \tag{2.32}$$

incompatibilité

Cette cinématique implique que les contraintes σ_{yy} et σ_{zz} ne sont pas nulles dans la section droite, donc à fortiori sur les surface latérales de la poutre. Or, sur ces surfaces non chargées, les contraintes exercées par l'air sur la poutre sont nulles. Il y a donc contradiction entre la réalité et le modèle associé à la cinématique 1. Prenons l'exemple d'un torseur des déformations ne comportant que le terme ϵ_x. Tous les petits parallélépipèdes entre les points P et P' s'allongent de la valeur $\epsilon_x ds$. De part l'effet Poisson, ils souhaitent se contracter dans les directions $\vec{y}$ et $\vec{z}$. Or la cinématique 1 choisie, d'un mouvement en bloc rigide d'une section droite les en empêche. Cette cinématique n'est pas réaliste pour une poutres non bloquée sur toutes ses surfaces latérales.

Il nous faut chercher une cinématique telles que sur les surfaces latérales les contraintes σ_{yy} et σ_{zz} soients nulles. C'est l'objet de la seconde cinématique.

Assimilation Pour vérifier que vous avez assimilé ce paragraphe, je vous invite à obtenir le brevet 041.

Si vous avez des difficultés, je vous invite à contacter le référent du brevet correspondant, dont le mél est disponible sur http ://umtice.univ-lemans.fr/course/view.php ?id=850.

2.4.3 2nd cinématique

Le plan normal peut se déformer dans le plan tel que σ_{yy} et σ_{zz} restent nuls.

description de la cinématique

Le torseur des déformations est choisi identique à celui de la cinématique 1, mais un mouvement du point P' dans le plan $\tilde{u}_y(\tilde{y},\tilde{z})\vec{y}+\tilde{u}_z(\tilde{y},\tilde{z})\vec{z}$, mouvement pour l'instant inconnu, est rajouté (voir

$$N = \iint_{\tilde{y}\,\tilde{z}} \sigma_{xx}\, d\tilde{y}\, d\tilde{z}$$

$$= (2\mu + \lambda)\left[\varepsilon_x \iint d\tilde{y}\, d\tilde{z} + \alpha_y \iint \tilde{z}\, d\tilde{y}\, d\tilde{z} - \alpha_z \iint \tilde{y}\, d\tilde{y}\, d\tilde{z}\right]$$

$$= (2\mu + \lambda)\, \varepsilon_x S$$

$$T_y = \iint_{\tilde{y}\,\tilde{z}} \sigma_{yx}\, d\tilde{y}\, d\tilde{z}$$

$$= \mu\left[\gamma_y \iint d\tilde{y}\, d\tilde{z} - \alpha_x \iint \tilde{z}\, d\tilde{y}\, d\tilde{z} - \alpha_z \iint \tilde{y}\, d\tilde{y}\, d\tilde{z}\right]$$

$$= \mu\, \gamma_y S$$

$$T_z = \mu\, \gamma_z S$$

$$M_x = \iint_{\tilde{y}\,\tilde{z}} -\sigma_{zx}\, \tilde{z}\, d\tilde{y}\, d\tilde{z} + \iint_{\tilde{y}\,\tilde{z}} \sigma_{zx}\, \tilde{y}\, d\tilde{y}\, d\tilde{z}$$

$$= \alpha_x \iint \tilde{z}^2\, d\tilde{y}\, d\tilde{z} + \alpha_x \iint \tilde{y}^2\, d\tilde{y}\, d\tilde{z}$$

$$= \alpha_x \iint \tilde{r}^2\, d\tilde{y}\, d\tilde{z} \qquad \text{avec } \tilde{r}^2 = \tilde{y}^2 + \tilde{z}^2$$

$$= \alpha_x I_0$$

$$M_{fy} = \iint_{\tilde{y}\,\tilde{z}} \sigma_{xx}\, \tilde{z}\, d\tilde{y}\, d\tilde{z}$$

$$= (2\mu + \lambda)\left[\alpha_y \iint \tilde{z}^2\, d\tilde{y}\, d\tilde{z} - \alpha_z \iint \tilde{z}\tilde{y}\, d\tilde{y}\, d\tilde{z}\right]$$

$$= (2\mu + \lambda)\, \alpha_y I_{Hy}$$

$$M_{fz} = -\iint_{\tilde{y}\,\tilde{z}} \sigma_{xx}\, \tilde{y}\, d\tilde{y}\, d\tilde{z}$$

$$= (2\mu + \lambda)\, \alpha_z I_{Hy}$$

FIGURE 2.25 – Calcul du composantes du torseur des efforts intérieurs la cinématique 1..

$$
\begin{cases}
\overrightarrow{u_{P'}} \cdot \vec{x} = \varepsilon_x ds + \alpha_y ds\, \tilde{z} - \alpha_z ds\, \tilde{y} + \\
\overrightarrow{u_{P'}} \cdot \vec{y} = \gamma_y ds - \alpha_x ds\, \tilde{z} + \tilde{u}_y(\tilde{y}, \tilde{z}) \\
\overrightarrow{u_{P'}} \cdot \vec{z} = \gamma_z ds + \alpha_x ds\, \tilde{y} + \tilde{u}_z(\tilde{y}, \tilde{z})
\end{cases}
$$

FIGURE 2.26 – Calcul du déplacement relatif du point P' par rapport au point P pour la cinématique 2.

$$
\underline{\underline{\varepsilon}} = \begin{bmatrix}
\varepsilon_x + \alpha_y \tilde{z} - \alpha_z \tilde{y} & & \\
\frac{1}{2}(\gamma_y - \alpha_x \tilde{z} - \alpha_z ds) & \frac{\partial \tilde{u}_y}{\partial \tilde{y}} & \text{sym} \\
\frac{1}{2}(\gamma_z + \alpha_x \tilde{y} + \alpha_y ds) & \frac{1}{2}\left(\frac{\partial \tilde{u}_y}{\partial \tilde{z}} + \frac{\partial \tilde{u}_z}{\partial \tilde{y}}\right) & \frac{\partial \tilde{u}_z}{\partial \tilde{z}}
\end{bmatrix}_{(\vec{x}, \vec{y}, \vec{z}) \otimes (\vec{x}, \vec{y}, \vec{z})}
$$

FIGURE 2.27 – Calcul du tenseur des déformations pour la cinématique 2.

figure 2.26.

déformations

Le tenseur des déformations est aussi modifié par la présence de ces deux fonctions (voir figure 2.27).

contraintes

On peut donc en déduire par la loi de l'élasticité, le tenseur des contraintes (voir figure 2.28). Si la poutre n'est pas chargée sur ses faces de normale $\vec{y}$ et $\vec{z}$, les σ_{yy}, σ_{zz}, et σ_{yz} doivent être nulles sur ces faces. Recherchons une solution telles qu'elles soient nulles dans toute la poutre, cela impose une relation sur les fonctions inconnues. Si l'on réécrit ces conditions en terme de déformation, le coefficient de poisson ν entre les déformations apparaît (voir figure 2.29). On peut alors en déduire les champs de déplacement complémentaires pour assurer que les contraintes soient nulles sur les faces latérales de la poutre. On remarquera que cela implique en tout point de la section droite, que les contraintes σ_{yy}, σ_{zz}, et σ_{yz} sont toutes nulles.

torseur des efforts intérieurs

Par la même démarche que pour la cinématique 1, il faut donc faire des intégrales sur la section droite (voir figure 2.30) pour obtenir les composantes du torseur des efforts intérieurs. Dans les calculs présentés la nullité des moments statiques par rapport à H est utilisée.

écriture matricielle

Les 6 équations précédentes peuvent être écrites sous forme matricielles.

$$
\begin{bmatrix} N \\ T_y \\ T_z \\ M_x \\ M_{fy} \\ M_{fz} \end{bmatrix}
=
\begin{bmatrix}
ES & 0 & 0 & 0 & 0 & 0 \\
0 & GS & 0 & 0 & 0 & 0 \\
0 & 0 & GS & 0 & 0 & 0 \\
0 & 0 & 0 & GI_0 & 0 & 0 \\
0 & 0 & 0 & 0 & EI_{Hy} & 0 \\
0 & 0 & 0 & 0 & 0 & EI_{Hz}
\end{bmatrix}
\begin{bmatrix} \epsilon_x \\ \gamma_y \\ \gamma_z \\ \alpha_x \\ \alpha_y \\ \alpha_z \end{bmatrix}, \tag{2.33}
$$

$$\bar{\bar{\sigma}} = 2\mu\,\bar{\bar{\varepsilon}} + \lambda(\mathrm{trace}\,\bar{\bar{\varepsilon}})\,\bar{\bar{Id}}$$

$$\begin{cases}
\sigma_{xx} = (2\mu+\lambda)(\varepsilon_x + \alpha_y\tilde{z} - \alpha_z\tilde{y}) + \lambda\left(\dfrac{\partial\tilde{u}_y}{\partial\tilde{y}} + \dfrac{\partial\tilde{u}_z}{\partial\tilde{z}}\right) \\
\sigma_{yy} = (2\mu+\lambda)\left(\dfrac{\partial\tilde{u}_y}{\partial\tilde{y}}\right) + \lambda\left(\varepsilon_x + \alpha_y\tilde{z} - \alpha_z\tilde{y} + \dfrac{\partial\tilde{u}_z}{\partial\tilde{z}}\right) \\
\sigma_{zz} = (2\mu+\lambda)\left(\dfrac{\partial\tilde{u}_z}{\partial\tilde{z}}\right) + \lambda\left(\varepsilon_x + \alpha_y\tilde{z} - \alpha_z\tilde{y} + \dfrac{\partial\tilde{u}_y}{\partial\tilde{y}}\right) \\
\sigma_{xy} = \mu(\gamma_y - \alpha_x\tilde{z} - \alpha_z\,\mathrm{ds}) \\
\sigma_{xz} = \mu(\gamma_z + \alpha_x\tilde{y} + \alpha_y\,\mathrm{ds} \\
\sigma_{yz} = \mu\left(\dfrac{\partial\tilde{u}_y}{\partial\tilde{z}} + \dfrac{\partial\tilde{u}_z}{\partial\tilde{y}}\right)
\end{cases}$$

$$\begin{cases}
\sigma_{yy} = 0 \\
\sigma_{zz} = 0 \\
\sigma_{yz} = 0
\end{cases}
\Rightarrow
\begin{cases}
(2\mu+\lambda)\dfrac{\partial\tilde{u}_y}{\partial\tilde{y}} + \lambda\dfrac{\partial\tilde{u}_z}{\partial\tilde{z}} = -\lambda(\varepsilon_x + \alpha_y\tilde{z} - \alpha_z\tilde{y}) \\
\lambda\dfrac{\partial\tilde{u}_y}{\partial\tilde{y}} + (2\mu+\lambda)\dfrac{\partial\tilde{u}_z}{\partial\tilde{z}} = -\lambda(\varepsilon_x + \alpha_y\tilde{z} - \alpha_z\tilde{y}) \\
\dfrac{\partial\tilde{u}_y}{\partial\tilde{z}} + \dfrac{\partial\tilde{u}_z}{\partial\tilde{y}} = 0
\end{cases}$$

FIGURE 2.28 – Calcul du tenseur des contraintes pour la cinématique 2 et des conditions de surfaces libres de contrainte.

$$\begin{cases}
(2\mu+\lambda)\,\varepsilon_{yy} + \lambda\,\varepsilon_{zz} = -\lambda\,\varepsilon_{xx} \\
\lambda\,\varepsilon_{yy} + (2\mu+\lambda)\,\varepsilon_{zz} = -\lambda\,\varepsilon_{xx} \\
\varepsilon_{yz} + \varepsilon_{zy} = 0
\end{cases}$$

$$\begin{cases}
\varepsilon_{yy} = \varepsilon_{zz} \\
\varepsilon_{yy} = \dfrac{-\lambda}{2(\mu+\lambda)}\,\varepsilon_{xx} \\
\varepsilon_{yz} = 0 \\
\varepsilon_{zy} = 0 \quad \text{car } \bar{\bar{\varepsilon}} \text{ symétrique}
\end{cases}$$

On $\dfrac{-\lambda}{2(\mu+\lambda)} = -\nu$

$$\begin{cases}
\varepsilon_{yy} = -\nu\,\varepsilon_{xx} \\
\varepsilon_{zz} = -\nu\,\varepsilon_{xx} \\
\varepsilon_{yz} = 0
\end{cases}$$

$$\begin{cases}
\tilde{u}_y = -\nu\,\varepsilon_{xx}\,\tilde{y} + a_0 \\
\tilde{u}_z = -\nu\,\varepsilon_{xx}\,\tilde{z} + b_0
\end{cases}$$

Pour $(\tilde{y}, \tilde{z}) = (0,0)$ on choisit sans perte de généralité $(\tilde{u}_y, \tilde{u}_z) = (0,0)$ soit $a_0 = 0$ et $b_0 = 0$.

FIGURE 2.29 – Relation entre les déformations pour la cinématique 2 et les champs de déplacement complémentaires.

$$N = \iint \sigma_{xx} \, d\tilde{y} \, d\tilde{z}$$

$$= \iint (2\mu + \lambda) \, \varepsilon_x + \lambda(-2\nu \, \varepsilon_x) \quad d\tilde{y} \, d\tilde{z}$$

$$= \varepsilon_x \, (2\mu + \lambda - 2\nu\lambda) \iint d\tilde{y} \, d\tilde{z}$$

$$= E S \, \varepsilon_x$$

$$T_y = \iint \sigma_{yx} \, d\tilde{y} \, d\tilde{z}$$

$$= \iint \mu \, \gamma_y \, d\tilde{y} \, d\tilde{z}$$

$$= \mu S \, \gamma_y$$

$$T_z = \mu S \, \gamma_z$$

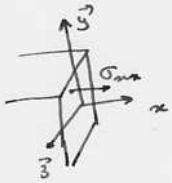

$$\mathcal{M}_y = \iint \sigma_{xx} \, \tilde{z} \, d\tilde{y} \, d\tilde{z}$$

$$= E I_{Hy} \, \alpha_y$$

$$\mathcal{M}_z = \iint -\sigma_{xx} \, \tilde{y} \, d\tilde{y} \, d\tilde{z}$$

$$= E I_{Hz} \, \alpha_z$$

$$\mathcal{M}_x = G I_0$$

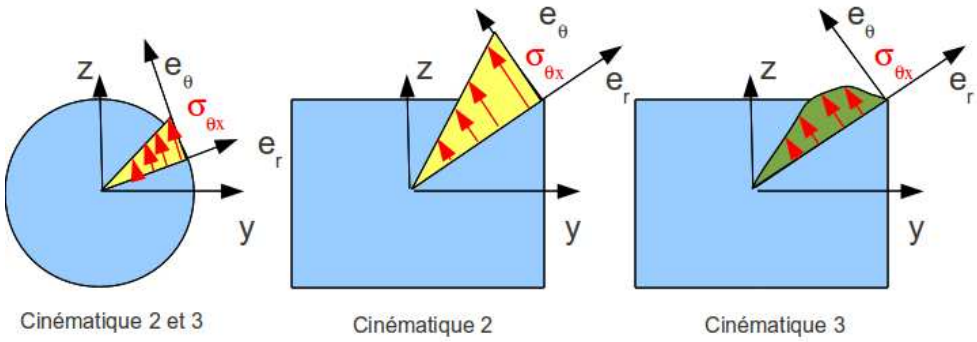

FIGURE 2.30 – Expression des composantes du torseur des efforts intérieurs pour la cinématique 2.

FIGURE 2.31 – Répartition des contraintes de cisaillement dues à une sollicitation de torsion, en fonction de la forme de la section droite et de la cinématique choisie.

avec G le module de Coulomb,

$$G = \frac{E}{2(1+\nu)}. \tag{2.34}$$

incompatibilité

Cette cinématique implique que les contraintes σ_{yx} et σ_{zx} sont constantes dans l'épaisseur de la poutre, donc sur les surfaces extérieures latérales. Du fait de la symétrie du tenseur des contraintes, cela implique sur la surface de normale $\vec{y}$ que la contrainte σ_{yx} soit non nulle. Or elle doit être égale à la contrainte exercée par l'extérieur sur cette surface. Si cette surface est libre, cette contrainte extérieure est nulle. Il y a donc contradiction entre la réalité et le modèle.

Il nous faut chercher une cinématique telles que la répartition des contraintes σ_{yx} et σ_{zx} soient des fontions de $\tilde{y}$ et $\tilde{z}$ et nulles sur les bords de la section droite. C'est l'objet de la troisième cinématique qui implique un voilement de la section en présence d'un effort tranchant.

Assimilation Pour vérifier que vous avez assimilé ce paragraphe, je vous invite à obtenir le brevet 042.

Si vous avez des difficultés, je vous invite à contacter le référent du brevet correspondant, dont le mél est disponible sur http ://umtice.univ-lemans.fr/course/view.php ?id=850.

2.4.4 3ième cinématique

Le plan normal se déforme dans le plan tel que σ_{yy} et σ_{zz} restent nuls, et tel que les contraintes σ_{yx} et σ_{zx} soient nulles sur les bords de la section droite. Cette cinématique (Fig. 2.21) sera étudiée plus avant dans le cours de modélisation [11]. Nous y obtiendrons des facteurs correctifs du moment polaire et des sections équivalentes sous effort tranchant. Ces facteurs correctifs sont détaillés dans les tableaux des figures 2.32 et 2.33. Il en est de même pour la sollicitation de torsion pour laquelle la proportionalité de la contrainte de cisaillement avec la distance au point H n'est vérifiée que dans le cas d'une poutre de section droite circulaire (Fig. 2.31).

$$\begin{bmatrix} N \\ T_y \\ T_z \\ M_x \\ M_{fy} \\ M_{fz} \end{bmatrix} = \begin{bmatrix} ES & 0 & 0 & 0 & 0 & 0 \\ 0 & GS_y & 0 & 0 & 0 & 0 \\ 0 & 0 & GS_z & 0 & 0 & 0 \\ 0 & 0 & 0 & GI_0^c & 0 & 0 \\ 0 & 0 & 0 & 0 & EI_{Hy} & 0 \\ 0 & 0 & 0 & 0 & 0 & EI_{Hz} \end{bmatrix} \begin{bmatrix} \epsilon_x \\ \gamma_y \\ \gamma_z \\ \alpha_x \\ \alpha_y \\ \alpha_z \end{bmatrix}, \tag{2.35}$$

On rappelle ci-dessous la loi de comportement pour la cinématique 2, qui ne diffère de la loi de

comportement de la cinématique 3 que par trois termes, sur les lignes 2, 3 et 4 :

$$\begin{bmatrix} N \\ T_y \\ T_z \\ M_x \\ M_{fy} \\ M_{fz} \end{bmatrix} = \begin{bmatrix} ES & 0 & 0 & 0 & 0 & 0 \\ 0 & GS & 0 & 0 & 0 & 0 \\ 0 & 0 & GS & 0 & 0 & 0 \\ 0 & 0 & 0 & GI_0 & 0 & 0 \\ 0 & 0 & 0 & 0 & EI_{Hy} & 0 \\ 0 & 0 & 0 & 0 & 0 & EI_{Hz} \end{bmatrix} \begin{bmatrix} \epsilon_x \\ \gamma_y \\ \gamma_z \\ \alpha_x \\ \alpha_y \\ \alpha_z \end{bmatrix}, \tag{2.36}$$

• **Erreur classique :** Ne pas confondre dans la notation ci-dessus, G le module de Coulomb exprimé en Pa, le centre de gravité de l'ensemble de la poutre G (c'est un point, cela n'a pas d'unité), et le barycentre d'une section droite H (c'est un point, cela n'a pas d'unité).

Assimilation Pour vérifier que vous avez assimilé ce paragraphe, je vous invite à obtenir les brevets 095 et 049.

Si vous avez des difficultés, je vous invite à contacter le référent du brevet correspondant, dont le mél est disponible sur http ://umtice.univ-lemans.fr/course/view.php ?id=850.

2.4.5 Formules de Bresse

Ce paragraphe concerne les étapes mises en gras dans le synopsis figure 2.34.

Utilité : L'utilisation des Formules de Bresse, permet de résoudre des problèmes :

— dans l'espace tridimensionnel,

— pour des poutres dont la ligne moyenne n'est pas rectiligne.

C'est leur généralité qui leur donne toute leur force. Elles sont donc étudiées dans ce cours plutôt qe se limiter aux méthodes associées uniquement aux poutres droites qui utilisent des formules du type $EI_{Hz}\frac{d^2y}{dx^2} = M_{fz}$. Ces formules ne sont pas valables dans le cas de chargement tridimensionnels.

Les formules de Bresse peuvent être construite par approche successive. Soit une poutre reliant un point A à un point B, orientée de A vers B, le point courant étant noté H.

— Supponsons que cette poutre est infiniment rigide. Si le point A subit un torseur de déplacement composé d'un angle de rotation $\breve{\omega}_A$ et d'une translation $\vec{u}_A$, alors le torseur de déplacement au point B est obtenu par la formule de changement de point.

$$\breve{\omega}_B = \breve{\omega}_A, \tag{2.37}$$

$$\vec{u}_B = \vec{u}_A + \breve{\omega}_A \wedge \vec{AB}. \tag{2.38}$$

— Supposons cette fois que le point A est immobile mais que seul se déforme un petit tronçon HH'de longueur ds à partir du point H. Le torseur de déplacement de H' est composé de $\breve{\omega}_{H'} = (\alpha_x\breve{x} + \alpha_y\breve{y} + \alpha_z\breve{z})ds$ et d'une translation $\vec{u}_{H'} = (\epsilon_x\vec{x} + \gamma_y\vec{y} + \gamma_z\vec{z})ds$. La déformation de ce petit segment implique un torseur de déplacement au point B :

$$\breve{\omega}_B = (\alpha_x\breve{x} + \alpha_y\breve{y} + \alpha_z\breve{z})ds, \tag{2.39}$$

$$\vec{u}_B = (\epsilon_x\vec{x} + \gamma_y\vec{y} + \gamma_z\vec{z})ds + (\alpha_x\breve{x} + \alpha_y\breve{y} + \alpha_z\breve{z})ds \wedge \vec{HB}. \tag{2.40}$$

— Supposons cette fois que le point A est mobile et que toute la poutre se déforme. Il suffit de faire la somme des torseurs : du premier et du second que l'on aura intégré le long de toute la poutre AB. On obtient les formules de Bresse ci-dessous.

Soit une poutre dont l'orientation de la fibre moyenne est de P_{deb} à P_{fin}, si le torseur des déformations est noté,

$$\{Def_H\} = \left\{ \begin{array}{c} \alpha_x\breve{x} + \alpha_y\breve{y} + \alpha_z\breve{z} \\ \epsilon_x\vec{x} + \gamma_y\vec{y} + \gamma_z\vec{z} \end{array} \right\} = \left\{ \begin{array}{c} M_x/GI_0^c\ \breve{x} + Mf_y/EI_{Hy}\ \breve{y} + Mf_z/EI_{Hz}\ \breve{z} \\ N/ES\ \vec{x} + T_y/GS_y\ \vec{y} + T_z/GS_z\ \vec{z} \end{array} \right\}_H, \tag{2.41}$$

TABLEAU II. — EFFORT TRANCHANT - CONTRAINTES DE CISAILLEMENT

TABLEAU II, 2. — SECTIONS USUELLES - CONTRAINTES DE CISAILLEMENT ET DÉFORMATION DUES A L'EFFORT TRANCHANT - FORMULES APPROCHÉES

Les formules approchées, donnant pour les sections usuelles les valeurs des contraintes de cisaillement et la valeur de la section réduite S_1 (intervenant dans le calcul des déformations), ont été déterminées à partir des hypothèses mentionnées dans le tableau II, 1 et des hypothèses supplémentaires suivantes :

a) Cas des sections pleines.

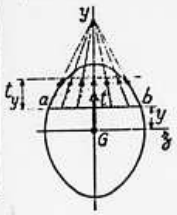

Le long d'une ligne parallèle à l'axe d'inertie Gz d'ordonnée y, coupant le contour de la section aux deux points a et b :

1. les contraintes de cisaillement, t, passent toutes par le point de concours des deux tangentes en a et b au contour de la section.
2. la composante t_y suivant Gy des contraintes de cisaillement t est constante.

b) Cas des sections minces (fermées ou ouvertes).

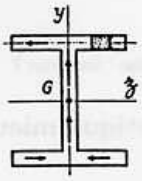

La contrainte de cisaillement est tangente en chaque point à la ligne moyenne du profil.

SECTION	CROQUIS	CONTRAINTE DE CISAILLEMENT				DÉFORMATION
		Hypothèses	Valeur générale	Contrainte maximale	Diagramme	Valeur de S_1
Triangle isocèle	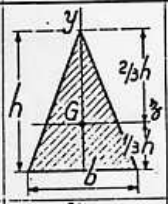	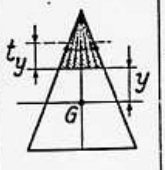	$t_y = \frac{6T}{S}\left(\frac{1}{3}+\frac{y}{h}\right)\left(\frac{2}{3}-\frac{y}{h}\right)$ $S = \frac{bh}{2}$	$t_y = 1{,}5\,\frac{T}{S}$ pour $y = \frac{h}{6}$	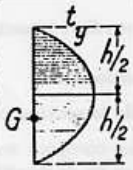	
Rectangle	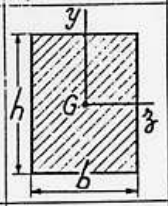	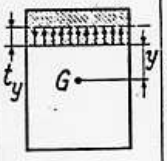	$t_y = \frac{3}{2}\frac{T}{S}\left[1-\frac{4y^2}{h^2}\right]$ $S = b\,h$	$t_y = \frac{3}{2}\frac{T}{S}$ pour $y = 0$	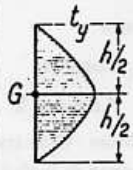	$S_1 = \frac{5}{6}S$
Losange	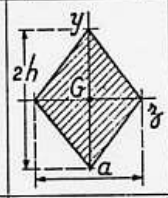	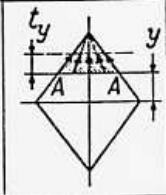	$t_y = \frac{T}{S}\left[1+\frac{y}{h}-\frac{2y^2}{h^2}\right]$ $t_A = t_y\sqrt{1+\frac{a^2}{4h^2}}$ $S = a.h$	$t_y = \frac{9}{8}\frac{T}{S}$ pour $y = \frac{h}{4}$	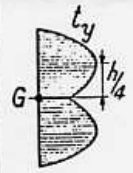	$S_1 = \frac{30}{31}S$
Carré évidé	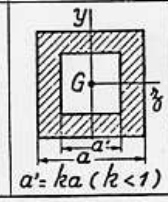	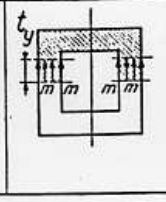		$t_y = \frac{3}{2}\frac{T}{S}\cdot\frac{1+k+k^2}{1+k^2}$ pour mm		

FIGURE 2.32 – Effet du cisaillement p1

Tableau II. 2. — Sections usuelles - Contraintes de cisaillement et déformation dues à l'effort tranchant - Formules approchées (suite)

SECTION	CROQUIS	CONTRAINTE DE CISAILLEMENT				DÉFORMATION
		Hypothèses	Valeur générale	Contrainte maximale	Diagramme	Valeur de S_1
Hexagone			$t_y = \frac{T}{2{,}88\,h^4}\,\frac{(h-y)\,(2h^2+2yh-y^2)}{(2h-y)}$ $S = 3{,}464\,h^2$	$t_y = 1{,}46\,\frac{T}{S}$ point A direction AB		
Cercle			$t_y = \frac{4}{3}\,\frac{T}{S}\left(1-\frac{y^2}{R^2}\right)$ t en A $= \frac{4}{3}\,\frac{T}{S}\sqrt{1-\frac{y^2}{R^2}}$ $S = \pi R^2$	$t_y = \frac{4}{3}\,\frac{T}{S}$ le long de CD		$S_1 = \frac{9}{10}\,S$
Ellipse			$t_y = \frac{4}{3}\,\frac{T}{S}\left(1-\frac{y^2}{a^2}\right)$ $S = \pi\,a\,b$	$t_y = \frac{4}{3}\,\frac{T}{S}$ le long de CD		
Section en I			$t_1 = \frac{6\,Te\,(h-e)}{bh^3-(b-b')\,(h-2e)^3}$ $t_2 = t_1\,(b/b')$ $t_3 = \frac{3}{2}\,\frac{T}{b'h}\,\frac{b-(b-b')\left(1-\frac{2e}{h}\right)^2}{b-(b-b')\left(1-\frac{2e}{h}\right)^3}$	$t_y = t_3$		
Section circulaire mince			$t_M = \frac{2T}{S}\cos\varphi$ $S = 2\pi Re$	$t_A = t_B = \frac{2T}{S}$		$S_1 = 0{,}5\,S$
Profil mince en I			$t_{2(aile)} = \frac{T}{I}\,(b-z)\,h$ $t_{3(âme)} = \frac{T}{Ie}\left[2\,be'\,h + \frac{e}{2}\,(h^2-y^2)\right]$	$t_{2(A)} = \frac{T}{I}\,bh$ $t_{3(\frac{A}{B})} = \frac{T}{S}\,\frac{1}{1+\frac{\lambda}{6}}$ $t_{2(G)} = \frac{T}{S}\,\frac{1+\frac{\lambda}{4}}{1+\frac{\lambda}{6}}$		$S_1 = 2he$

$S = 2he$

$S' = 2be'$ $\lambda = \frac{S}{S'}$

$I = \frac{h^2}{3}\,(S+6S')$

FIGURE 2.33 – Effet du cisaillement p2

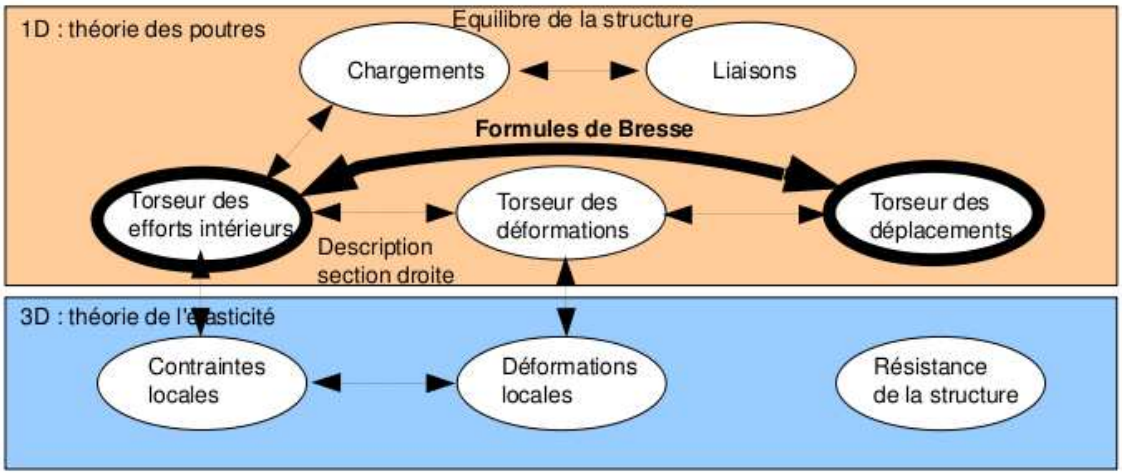

FIGURE 2.34 – Les concepts utiles au passage direct du torseur des efforts intérieurs au torseur de déplacement.

avec le module de Coulomb G donné par (Eq. 2.34)

$$G = \frac{E}{2(1+\nu)}. \tag{2.42}$$

Alors le torseur de déplacement au point P_{fin} par rapport au torseur de déplacement du point P_{deb} est,

$$\begin{aligned}
\{U_{Pfin}\} &= \left\{ \begin{array}{c} \breve{\omega}_{Pfin} \\ \vec{u}_{Pfin} \end{array} \right\}_{Pfin} \\
&= \left\{ \begin{array}{ll} \breve{\omega}_{Pdeb} & + \int_{s_{Pdeb}}^{s_{Pfin}} (\alpha_x \breve{x} + \alpha_y \breve{y} + \alpha_z \breve{z}) ds \\ \\ \vec{u}_{Pdeb} + \breve{\omega}_{Pdeb} \wedge P_{deb}\vec{P}_{fin} & + \int_{s_{Pdeb}}^{s_{Pfin}} (\epsilon_x \vec{x} + \gamma_y \vec{y} + \gamma_z \vec{z}) ds \\ & + \int_{s_{Pdeb}}^{s_{Pfin}} (\alpha_x \breve{x} + \alpha_y \breve{y} + \alpha_z \breve{z}) \wedge \vec{H}P_{fin} ds \end{array} \right\}_{Pfin} \\
&= \left\{ \begin{array}{c} \breve{\omega}_{Pdeb} + \int_{s_{Pdeb}}^{s_{Pfin}} (M_x/GI_0^c \, \breve{x} + Mf_y/EI_{Hy} \, \breve{y} + Mf_z/EI_{Hz} \, \breve{z}) ds \\ \\ \vec{u}_{Pdeb} + \breve{\omega}_{Pdeb} \wedge P_{deb}\vec{P}_{fin} + \int_{s_{Pdeb}}^{s_{Pfin}} (N/ES \, \vec{x} + T_y/GS_y \, \vec{y} + T_z/GS_z \, \vec{z}) ds \\ + \int_{s_{Pdeb}}^{s_{Pfin}} (M_x/GI_0^c \, \breve{x} + Mf_y/EI_{Hy} \, \breve{y} + Mf_z/EI_{Hz} \, \breve{z}) \wedge \vec{H}P_{fin} ds \end{array} \right\}_{Pfin}
\end{aligned} \tag{2.43}$$

Les formules de Bresse ci-dessus sont relatifs à la cinématique 3. Nous rappelons ci-dessous, les formules de Bresse pour la cinématique 2, qui ne diffèrent que par 3 termes :

$$\begin{aligned}
\{U_{Pfin}\} &= \left\{ \begin{array}{c} \breve{\omega}_{Pfin} \\ \vec{u}_{Pfin} \end{array} \right\} \\
&= \left\{ \begin{array}{c} \breve{\omega}_{Pdeb} + \int_{s_{Pdeb}}^{s_{Pfin}} (M_x/GI_0 \, \breve{x} + Mf_y/EI_{Hy} \, \breve{y} + Mf_z/EI_{Hz} \, \breve{z}) ds \\ \\ \vec{u}_{Pdeb} + \breve{\omega}_{Pdeb} \wedge P_{deb}\vec{P}_{fin} + \int_{s_{Pdeb}}^{s_{Pfin}} (N/ES \, \vec{x} + T_y/GS \, \vec{y} + T_z/GS \, \vec{z}) ds \\ + \int_{s_{Pdeb}}^{s_{Pfin}} (M_x/GI_0 \, \breve{x} + Mf_y/EI_{Hy} \, \breve{y} + Mf_z/EI_{Hz} \, \breve{z}) \wedge \vec{H}P_{fin} ds \end{array} \right\}_{Pfin}
\end{aligned} \tag{2.44}$$

• **Erreur classique :** Une fois les formules de Bresse utilisées, votre résultat ne doit plus faire apparaître les coordonnées du point H. Si c'est le cas, c'est que vous n'avez pas effectué l'intégration entre les abscisses s_{Pdeb} et s_{Pfin}.

• **Erreur classique :** Si dans un problème donné, le déplacement en P_{fin} et connu et que vous recherchez le déplacement en P_{deb}, écrivez la formule de Bresse comme ci-dessus, puis passer le termes complémentaires à $\vec{u}_{Pfin}$ de l'autre coté de l'égalité.

• **Erreur classique :** Si vous utilisez les formules de Bresse entre un point s_{Pdeb} et s_{Pfin} et que vous devez couper l'intégrale en deux en passant par un point s_{Pint} (comme "intermédiaire", la formule de bresse en déplacement s'écrit :

$$\begin{aligned}
\vec{u}_{Pfin} &= \vec{u}_{Pdeb} + \breve{\omega}_{Pdeb} \wedge P_{deb}\vec{P}_{fin} \\
&+ \int_{s_{Pdeb}}^{s_{Pint}} (N/ES\,\vec{x} + T_y/GS_y\,\vec{y} + T_z/GS_z\,\vec{z})ds \\
&+ \int_{s_{Pdeb}}^{s_{Pint}} (M_x/GI_0^c\,\breve{x} + Mf_y/EI_{Hy}\,\breve{y} + Mf_z/EI_{Hz}\,\breve{z}) \wedge \vec{HP}_{fin}ds \\
&+ \int_{s_{Pint}}^{s_{Pfin}} (N/ES\,\vec{x} + T_y/GS_y\,\vec{y} + T_z/GS_z\,\vec{z})ds \\
&+ \int_{s_{Pint}}^{s_{Pfin}} (M_x/GI_0^c\,\breve{x} + Mf_y/EI_{Hy}\,\breve{y} + Mf_z/EI_{Hz}\,\breve{z}) \wedge \vec{HP}_{fin}ds. \qquad (2.45)
\end{aligned}$$

Vous noterez bien que le vecteur après le produit vectoriel reste $\vec{HP}_{fin}$ dans les deux intégrales.

Complément vidéo Pour un complément d'information, je vous invite à visionner la vidéo faq008 disponible sur http ://umtice.univ-lemans.fr/course/view.php ?id=850.

2.4.6 Exemple d'utilisation : sollicitation de traction

Pour une poutre sollicitée en traction-compression, seul l'effort normal N est différent de 0. La loi de comportement de la fibre moyenne 2.35 fournie donc,

$$\begin{bmatrix} \epsilon_x \\ \gamma_y \\ \gamma_z \\ \alpha_x \\ \alpha_y \\ \alpha_z \end{bmatrix} = \begin{bmatrix} N/ES \\ 0 \\ 0 \\ 0 \\ 0 \\ 0 \end{bmatrix}. \qquad (2.46)$$

Les composantes du tenseur des déformations $\bar{\bar{\epsilon}}$ en un point P à la distance y_1 et z_1 de la fibre moyenne, sont alors données par,

$$\begin{aligned}
\epsilon_{xx} &= N/ES, \\
\epsilon_{yy} &= -\nu\epsilon_{xx}, \\
\epsilon_{zz} &= -\nu\epsilon_{xx}, \\
\epsilon_{xy} &= 0, \\
\epsilon_{yz} &= 0, \\
\epsilon_{zx} &= 0.
\end{aligned} \qquad (2.47)$$

Les composantes du tenseur des contraintes $\bar{\bar{\sigma}}$ sont alors données par,

$$\begin{aligned}
\sigma_{xx} &= N/S, \\
\sigma_{yy} &= 0, \\
\sigma_{zz} &= 0, \\
\sigma_{xy} &= 0, \\
\sigma_{yz} &= 0, \\
\sigma_{zx} &= 0.
\end{aligned} \qquad (2.48)$$

On note dans ce cas particulier que les tenseurs des contraintes et des déformations ne dépendent pas de la position du point P par rapport au point H.

Assimilation Pour vérifier que vous avez assimilé ce paragraphe, je vous invite à obtenir les brevets 050, 054 et 089.

Si vous avez des difficultés, je vous invite à contacter le référent du brevet correspondant, dont le mél est disponible sur http ://umtice.univ-lemans.fr/course/view.php ?id=850.

2.4.7 flexion simple autour de l'axe $H\vec{z}$

Une poutre est sollicitée en flexion simple autour de l'axe $H\vec{z}$ lorsque M_{fz} et T_y sont différents de 0. La loi de comportement de la fibre moyenne 2.35 fournie donc,

$$\begin{bmatrix} \epsilon_x \\ \gamma_y \\ \gamma_z \\ \alpha_x \\ \alpha_y \\ \alpha_z \end{bmatrix} = \begin{bmatrix} 0 \\ T_y/GS_y \\ 0 \\ 0 \\ 0 \\ M_{fz}/EI_{Hz} \end{bmatrix}. \tag{2.49}$$

Les composantes du tenseur des déformations $\bar{\bar{\epsilon}}$ en un point P à la distance y_1 et z_1 de la fibre moyenne, sont alors données par,

$$\begin{array}{ll} \epsilon_{xx}(y_1, z_1) & = -\frac{Mf_z}{EI_{Hz}}\, y_1, \\ \epsilon_{yy}(y_1, z_1) & = -\nu\epsilon_{xx}, \\ \epsilon_{zz}(y_1, z_1) & = -\nu\epsilon_{xx}, \\ \epsilon_{xy}(y_1, z_1) & = \frac{T_y}{GS}\, g(y_1), \\ \epsilon_{yz} & = 0, \\ \epsilon_{zx} & = 0. \end{array} \tag{2.50}$$

La répartition des déformations dans l'épaisseur de la poutre n'est pas constante (cinématique 3). La fonction $g(y_1)$ peut être calculée (voir cours de 2ième année à venir). C'est la raison pour laquelle il faut corriger la section en cisaillement (S_y) dans la loi de comportement. Des exemples de ces fonctions sont fournies dans les tableaux joints (figures 2.32 2.33).

Les composantes du tenseur des contraintes $\bar{\bar{\sigma}}$ sont alors données par,

$$\begin{array}{ll} \sigma_{xx}(y_1, z_1) & = -\frac{Mf_z}{I_{Hz}}\, y_1, \\ \sigma_{yy} & = 0, \\ \sigma_{zz} & = 0, \\ \sigma_{xy}(y_1, z_1) & = \frac{T_y}{S}\, g(y_1), \\ \sigma_{yz} & = 0, \\ \sigma_{zx} & = 0. \end{array} \tag{2.51}$$

On note dans ce cas particulier que les tenseurs des contraintes et des déformations dépendent de la position du point P par rapport au point H.

Assimilation Pour vérifier que vous avez assimilé ce paragraphe, je vous invite à obtenir le brevet 051, 052, 053, 055 et 96.

Si vous avez des difficultés, je vous invite à contacter le référent du brevet correspondant, dont le mél est disponible sur http ://umtice.univ-lemans.fr/course/view.php ?id=850.

Statique des poutres

De la ceinture
verte
...
à la ceinture
marron.

2.5 Résolutions de problèmes

Si l'objectif est de calculer un déplacement (ou une rotation) d'un point de la poutre, il faut :
- choisir un point de départ où le déplacement et/ou la rotation est connue
- orienter la poutre du point de départ au point où s'effectue la recherche de déplacement
- écrire la ou les formules de Bresse nécessaires
- identifier les composantes du torseur des efforts intérieurs qui doivent être calculées, et sur quel segment,
- calculer ces composantes en fonction du chargement (et des éventuelles inconnues hyperstatiques (en vert)). Le choix judicieux du secteur aval ou amont peut parfois permettre d'éviter de calculer les réactions aux liaisons.
- deux cas sont possibles :
  - le système est hypertatique
    - il faut écrire une équation supplémentaire : elle concerne le degré de liberté dual de l'inconnue hyperstatique (en vert).
    - Si c'est une force dans une direction, c'est le déplacement dans cette direction. Si c'est un moment autour d'un axe, c'est la rotation autour de cet axe.
    - Calculer (comme ci-dessus par les formules de Bresse ou une méthode énergétique) le déplacement recherché (ou la rotation recherchée). Ceci vous donne une équation supplémentaire qui lie l'inconnue hyperstatique (en vert) aux chargements (en rouge).
    - Remplacer dans les expressions des composantes d'effort intérieur, l'inconnue hyperstatique (en vert) par son expression en fonction du chargement,
  - si le système est isostatique, les composantes du torseur des efforts intérieurs sont alors connues en fonction uniquement des chargements (en rouge).
- injecter ces expressions dans les formules de Bresse,
- faire les intégrales

Assimilation Pour vérifier que vous avez assimilé ce paragraphe, je vous invite à obtenir les brevets 075 et 077.

Si vous avez des difficultés, je vous invite à contacter le référent du brevet correspondant, dont le mél est disponible sur http ://umtice.univ-lemans.fr/course/view.php ?id=850.

2.5.1 Résolution par superposition

Hypothèses

Pour que le principe de supperposition soit valide, il faut que la loi de comportement du matériau utilisé soit linéaire et que les déplacements soient petits devant les dimensions de la structure. Cette deuxième condition s'exprime plus précisément par le fait qu'il faut que le torseur des efforts intérieurs ne varie que de façon négligeable s'il est calculé pour la poutre dans sa configuration initiale et s'il est calculé dans sa configuration déformée.

Enoncé

Soit une structure élastique linéaire, sous un ensemble de chargements $\{\tau_1\}$ cette structure subit un champs de déplacement $\{U_1\}$, sous un ensemble de chargements $\{\tau_2\}$ cette structure subit un champs de déplacement $\{U_2\}$, alors si elle est chargée simultanément par $\{\tau_1\} + \{\tau_2\}$, son champs de déplacement est $\{U_1\} + \{U_2\}$.

Exemple

Soit une poutre droite de longueur $l = 1$ m, de moment quadratique $I_{Hz} = 1\,10^{-8}$ m^4 autour de l'axe H$\vec{z}$, reliant les points A et B, tel que $\vec{AP} = l\vec{i}$ et que le point A est encastré.
- Cette poutre sous une charge en B $\vec{F} = 100\vec{j}$ N, subit un déplacement en B qui vaut $\vec{u}_B = 0.0159\vec{j}$ m.
- Cette poutre sous un couple $\breve{C} = 100\breve{k}$ N.m en D, milieu de [AB], subit un déplacement en B qui vaut $\vec{u}_B = 0.0179\vec{j}$ m.

Sous les deux chargements, le déplacement du point B vaut $\vec{u}_B = 0.0338\vec{j}$ m.

Assimilation Pour vérifier que vous avez assimilé ce paragraphe, je vous invite à obtenir les brevets 056, 074 et 097.

Si vous avez des difficultés, je vous invite à contacter le référent du brevet correspondant, dont le mél est disponible sur http ://umtice.univ-lemans.fr/course/view.php ?id=850.

2.5.2 Méthodes énergétiques

Les formules de Bresse nécessitent des calculs dans des espaces vectoriels, alors que bien souvent, c'est un déplacement dans une direction, une rotation autour d'un axe ou un état de déformation qui est cherché. Ce sont des grandeurs scalaires (des tenseurs d'ordre 0). Il est donc intéressant de mettre en place une méthode de résolution qui utilise une grandeur scalaire : l'énergie.

Energie de Déformation

Par définition l'énergie de déformation dans une structure composée de poutres correspond à la somme sur toute la poutre de l'énergie de déformation dans chacune des sections droites. Cette énergie de déformation locale est le comoment du torseur des déformations de la section droite et du torseur des efforts intérieurs. Le fait que la structure soit élastique, fait apparaître le coefficient 1/2 de part la proportionalité de ces deux torseurs. En utilisant la loi de comportement de la cinématique 3, on peut remplacer le torseur des déformations par son expression du torseur des efforts intérieurs. On obtient ainsi la formule 2.52.

$$W_{int} = \frac{1}{2}\int_{structure}\left(\frac{N^2}{ES} + \frac{T_y^2}{GS_y} + \frac{T_z^2}{GS_z} + \frac{M_x^2}{GI_0^c} + \frac{Mf_y^2}{EI_{Hy}} + \frac{Mf_z^2}{EI_{Hz}}\right)ds. \tag{2.52}$$

Assimilation Pour vérifier que vous avez assimilé ce paragraphe, je vous invite à obtenir le brevet 057.

Si vous avez des difficultés, je vous invite à contacter le référent du brevet correspondant, dont le mél est disponible sur http ://umtice.univ-lemans.fr/course/view.php ?id=850.

Travail des chargements extérieurs

Les chargements extérieurs sont de deux types :
— les réactions aux liaisons
— les chargements imposés

Supposons que pour une poutre, un unique chargement soit imposé en un point B et que celui-ci soit représenté par un torseur $\{\tau_B\}$ dont les deux composantes $\vec{F}$ et $\breve{C}$ croissent proportionellement. Sous l'effet de ce chargement le point B subit un champs de déplacement représenté par le torseur $\{U_B\}$ composé d'une résultante $\breve{\omega}$ et d'un moment $\vec{u}_B$. Le travail de ce torseur de chargement entre l'état repos et l'état chargé est la moitié du comoment des torseurs de chargement et de déplacement :

$$W_{ext} = \frac{1}{2}\left(\vec{F}.\vec{u}_B + \breve{C}.\breve{\omega}\right). \tag{2.53}$$

Les réactions aux liaisons, si elles sont parfaites, ne travaillent pas. En effet, soit la composante de déplacement ou de rotation est nulle alors qu'une réaction est présente, soit la composante de déplacement ou de rotation n'est pas nulle, mais la composante de force ou de couple est nulle.

Travail d'un chargement constant lors d'un mouvement dû à une autre charge

Supposons qu'un torseur de chargement $\{\tau_A\}$ soit appliqué à un point A et que ce point A subisse un torseur de déplacment $\{U_A\}$ dû à un autre chargement. Le travail de $\{\tau_A\}$ dans le mouvement $\{U_A\}$ est,

$$W_{ext} = \left(\vec{F}.\vec{u}_A + \breve{C}.\breve{\omega}\right), \tag{2.54}$$

qui diffère de l'équation 2.53 simplement par l'absence du coefficient $\frac{1}{2}$.

Théorème de réciprocité de Maxwell-Betti

Supposons maintenant qu'un système subisse :

— un premier chargement $\{\tau_1\}$ en un point A qui implique un champs de déplacement $\{U_1\}$ en tout point de la poutre. Ce premier chargement est suivi d'un second $\{\tau_2\}$ en un point B, qui implique un champs de déplacement supplémentaire $\{U_2\}$. Dans la première phase, le travail extérieur est $W_{11} = \frac{1}{2}\left(\vec{F}_A.\vec{u}_{1A} + \breve{C}_A.\breve{\omega}_{1A}\right)$. Dans la seconde phase il est $W_{12}+W_{22} = \left(\vec{F}_A.\vec{u}_{2A} + \breve{C}_A.\breve{\omega}_{2A}\right) + \frac{1}{2}\left(\vec{F}_B.\vec{u}_{2B} + \breve{C}_B.\breve{\omega}_{2B}\right)$.

— un premier chargement $\{\tau_2\}$ en un point B qui implique un champs de déplacement $\{U_2\}$ en tout point de la poutre. Ce premier chargement est suivi d'un second $\{\tau_1\}$ en un point A, qui implique un champs de déplacement supplémentaire $\{U_1\}$. Dans la première phase, le travail extérieur est $W_{22} = \frac{1}{2}\left(\vec{F}_B.\vec{u}_{2B} + \breve{C}_B.\breve{\omega}_{2B}\right)$. Dans la seconde phase il est $W_{21}+W_{11} = \left(\vec{F}_B.\vec{u}_{1B} + \breve{C}_B.\breve{\omega}_{1B}\right) + \frac{1}{2}\left(\vec{F}_A.\vec{u}_{1A} + \breve{C}_A.\breve{\omega}_{1A}\right)$.

Le champ de déplacement total ne dépend pas de l'ordre dans lequel les chargements ont été appliqués. Le travail des forces extérieures n'en dépend donc pas. Egaler ces travaux ammène à l'égalité $W_{12} = W_{21}$: *le travail du chargement 1 dans le déplacement 2 est égal au travail du chargement 2 dans le déplacement 1.*

A titre d'illustration, si le chargement 1 est une force $\vec{F}_{1A}$ en A qui implique un déplacement $\vec{u}_{1B}$ en B, le chargement 2 est une force $\vec{F}_{2B}$ en B qui implique un déplacement $\vec{u}_{2A}$ en A, alors,

$$\vec{F}_{1A}.\vec{u}_{2A} = \vec{F}_{2B}.\vec{u}_{1B}. \tag{2.55}$$

Si les modules des forces et leurs directions sont les mêmes, et que les déplacements sont mesurés dans les directions de ces forces,

$$u_{2A} = u_{1B}. \tag{2.56}$$

Si l'on appelle $c_{12} = \frac{u_{1B}}{F_{1A}}$, le coefficient d'influence d'une force en A sur le déplacement en B, on a alors l'égalité des coefficients d'influence,

$$c_{12} = c_{21}. \tag{2.57}$$

Le coefficient d'influence n'est rien d'autre que la fonction de réponse en fréquence entre le point A et le point B à fréquence nulle.

Assimilation Pour vérifier que vous avez assimilé ce paragraphe, je vous invite à obtenir les brevets 058 et 098.

Si vous avez des difficultés, je vous invite à contacter le référent du brevet correspondant, dont le mél est disponible sur http ://umtice.univ-lemans.fr/course/view.php ?id=850.

Théorème de Castigliano

Sur l'exemple du ressort de raideur k, montrons que le déplacement u et relié à la force F par $u = \frac{\partial W_{ext}}{\partial F}$. $W_{ext} = \frac{1}{2}uF$, or $u = F/k$, donc $W_{ext} = \frac{1}{2}F^2/k$, d'où $\frac{\partial W_{ext}}{\partial F} = F/k$ et $\frac{\partial W_{ext}}{\partial F} = u$.

Si le système est conservatif, le travail des chargements extérieurs est stoqué sous la forme d'énergie interne. On a donc l'égalité $W_{int} = W_{ext}$.

On peut donc énoncer de façon plus générale, le théorème de Castigliano comme suit.

Pour un effort $F\vec{n}$ en un point A,

$$\vec{u}_A \,.\, \vec{n} = \frac{\partial W_{int}}{\partial F}. \tag{2.58}$$

Pour un couple $C\vec{n}$ en un point A,

$$\breve{\omega}_A \,.\, \vec{n} = \frac{\partial W_{int}}{\partial C}, \tag{2.59}$$

Le théorème de Castigliano peut aussi être utilisé en un point non chargé. Pour cela,

— on ajoute au chargement réel un chargement fictif dual du déplacement recherché,
— on calcul le torseur des efforts intérieur dû à ces chargemnts
— on utilise le théorème de Castigliano, et on trouve le déplacement en fonction du chargement réel et fictif,
— dans le résultat de déplacement, on annule le chargement fictif pour retrouver le problème réel initial.

• **Optimisation classique des calculs :** Il ne faut pas calculer l'intégrale de l'énergie de déformation, avant de faire la dérivation par rapport au paramètre q, mais échanger les signes intégration et dérivation pour faire la dérivation en premier. En effet, si une composante ne dépend pas du paramètre de dérivation (par exemple N), le terme $2N\frac{\partial N}{\partial q} = 0$, cela n'aurait servi à rien de calculer $\frac{1}{2}\int_{poutre}\frac{N^2}{ES}ds$.

Complément vidéo Pour un complément d'information, je vous invite à visionner la vidéo faq009 disponible sur http ://umtice.univ-lemans.fr/course/view.php ?id=850.

Assimilation Pour vérifier que vous avez assimilé ce paragraphe, je vous invite à obtenir le brevet 059.

Si vous avez des difficultés, je vous invite à contacter le référent du brevet correspondant, dont le mél est disponible sur http ://umtice.univ-lemans.fr/course/view.php ?id=850.

2.5.3 Résolution de systèmes hyperstatiques

Extérieurement

Dans le paragraphe 2.3.3, vous avez déterminé si le sytème étudié était isostatique ou hyperstatique par rapport aux liaisons avec le monde extérieur. Pour chaque inconnue hyperstatique, vous avez écrit, paragraphe 2.3.3, l'équation cinématique associée permettant d'obtenir une équation supplémentaire. Le calcul de la valeur du degré de liberté associé peut être faite :
— par les formules de Bresse, appliquées au système isostatique associé.
— par Castigliano.

Statique des poutres

De la ceinture
marron
...
aux ceintures
noire et noire 1ière dan.

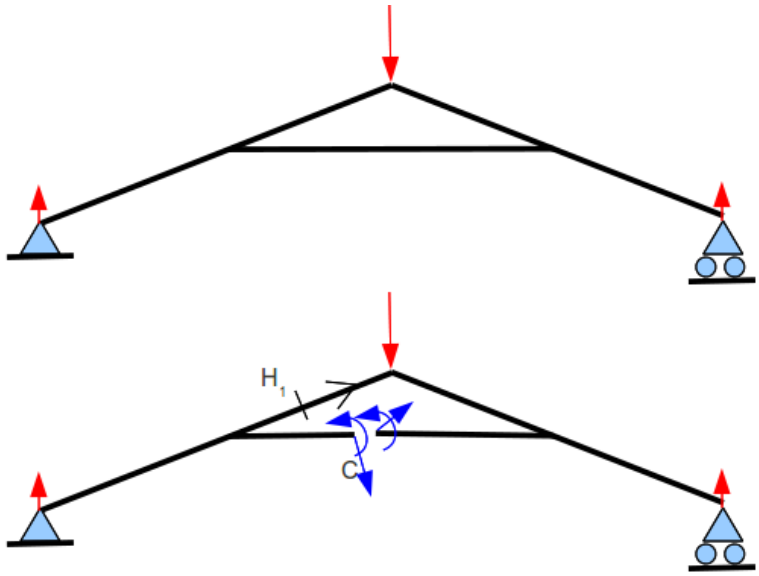

FIGURE 2.35 – Un système hyperstatique intérieurement nécessite d'effectuer une coupure en un point arbitraire C.

Intérieurement

Un système est hyperstatique intérieurement, lorsque la fibre moyenne est fermée (voir figure 2.35).

En effet, si l'on effectue une étude du torseur des efforts intérieurs en un point H, il est nécessaire de définir les segments seg+ et seg -. Or, si la fibre moyenne est fermée, ces segments sont reliés entre eux par la fibre moyenne sans passer par H. Il est alors impossible de définir le torseur des efforts intérieurs.

Le démarche à suivre est donc la suivante :

— on choisit un point de coupure C sur la fibre moyenne fermée.
— on coupe par la pensée la fibre moyenne en C
— on charge les deux faces de la coupure avec deux torseurs $\{\tau_1\}$ et $\{\tau_2\}$ dont les 6 composantes sont inconnues. Nous avons donc à priori 12 inconnues hyperstatiques. Dans le cas d'un problème plan, les deux torseurs n'auront que 3 inconnues chacun : deux de résultantes et une de moment.
— Des relations existent entre ces 12 composantes. Pour les trouver, on isole un petit tronçon de fibre moyenne de longueur $2ds$ autour du point C ce qui définit les point C' et C", puis on écrit l'équilibre de ce petit tronçon qui est chargé par $-\{\tau_1\}_{C'}$, $-\{\tau_2\}_{C"}$ et éventuellement un chargement concentré connu en C $\{\tau_C\}$. L'équilibre fournit 6 équations reliant les composantes de $\{\tau_2\}$ à celles de $\{\tau_1\}$ et $\{\tau_C\}$. On fera tendre ds vers 0, afin de simplifier les relations.
— La fibre moyenne de la structure n'est alors plus fermée, le torseur des efforts intérieurs en un point H peut être calculé classiquement en fonction des chargements extérieurs et des composantes de $\{\tau_1\}$
— Pour déterminer les valeurs des inconnues hyperstatiques, on agira classiquement en utilisant Castigliano : la nullité traduit que le déplacement relatif de C" par rapport à C' est nul et que la rotation relative de C" et C' est nulle.

Complément vidéo Pour un complément d'information, je vous invite à visionner la vidéo faq012 disponible sur http ://umtice.univ-lemans.fr/course/view.php ?id=850.

Assimilation Pour vérifier que vous avez assimilé ce paragraphe, je vous invite à obtenir le brevet 077.

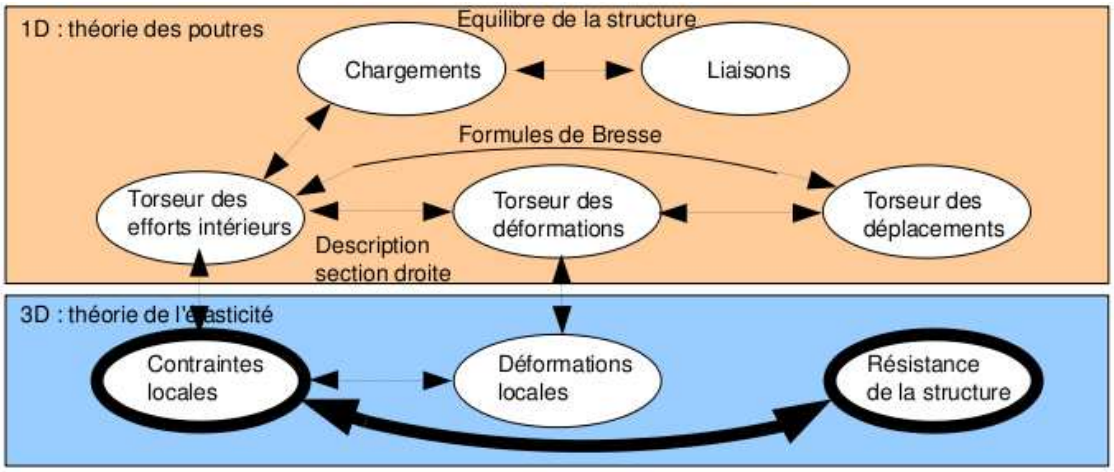

FIGURE 2.36 – Les concepts utiles au passage direct du torseur des efforts intérieurs au torseur de déplacement.

Si vous avez des difficultés, je vous invite à contacter le référent du brevet correspondant, dont le mél est disponible sur http ://umtice.univ-lemans.fr/course/view.php ?id=850.

2.5.4 Systèmes articulé

Si la barre est droite, articulée et non chargée sur sa longueur alors,

$$\{\tau_H\} = \left\{ \begin{array}{c} N\vec{i} \\ \breve{0} \end{array} \right\}_H , \tag{2.60}$$

avec $\vec{i}$ direction de la barre

Treillis plan Un treillis est un assemblage de poutres droites que l'on peut considérées articulées entre elles ou non. Dans le cas où elles sont considérées articulées entre elles et que les chargements sont appliqués sur les noeuds du treillis, alors, le paragraphe ci-dessus implique qu'elles ne subissent que des efforts normaux. Dans ce cas, la résolution peut être faite progressivement en faisant l'équilibre de chaque noeud, à partir d'un noeud où seuls deux efforts normaux sont inconnus. Une méthode de résolution graphique (Crémona et funiculaire) existe, mais n'est pas vu dans ce cours.

2.6 Dimensionnement

Ce paragraphe concerne les étapes mises en gras dans le synopsis figure 2.36.

2.6.1 Cercle de Mohr des contraintes

Voir le cours de Mécanique des solides déformables [12].

2.6.2 Critères de limite d'élasticité

Rappels

Nous ne rappelons ici que quelques définitions.

— Contraintes principales Le tenseur des contraintes exprimé dans la une base $(\vec{e}_1, \vec{e}_2, \vec{e}_3)$ correspondant aux directions principales a pour forme

$$\overline{\overline{\sigma}} = \left[\begin{array}{ccc} \sigma_1 & 0 & 0 \\ 0 & \sigma_2 & 0 \\ 0 & 0 & \sigma_3 \end{array} \right]_{(\vec{e}_1,\vec{e}_2,\vec{e}_3)\otimes(\vec{e}_1,\vec{e}_2,\vec{e}_3)} . \tag{2.61}$$

— Les invariants de ce tenseur sont

$$I_1(\overline{\overline{\sigma}}) = \mathsf{trace}(\overline{\overline{\sigma}}) = \sigma_1 + \sigma_2 + \sigma_3, \tag{2.62}$$

$$I_2(\overline{\overline{\sigma}}) = \left(\mathsf{trace}(\overline{\overline{\sigma}})\right)^2 - \mathsf{trace}(\overline{\overline{\sigma}}^2) = \sigma_1\sigma_2 + \sigma_2\sigma_3 + \sigma_3\sigma_1, \tag{2.63}$$

$$I_3(\overline{\overline{\sigma}}) = \mathsf{det}(s) = \sigma_1\sigma_2\sigma_3. \tag{2.64}$$

— Les parties sphérique $\overline{\overline{S}}$ et déviatorique $\overline{\overline{D}}$ peuvent aussi être calculées :

$$\overline{\overline{S}} = \frac{1}{3}\mathsf{trace}(\overline{\overline{\sigma}})\overline{\overline{Id}}, \tag{2.65}$$

$$\overline{\overline{D}} = \overline{\overline{\sigma}} - \overline{\overline{S}}, \tag{2.66}$$

avec $\overline{\overline{Id}}$ le tenseur identité constitué de 1 sur la diagonale.

Critère de Von-Mises

Le critère de Von-Mises est lié à la partie déviatorique du tenseur des contraintes

$$-I_2\left(\overline{\overline{D}}\right) < g^2, \tag{2.67}$$

soit

$$(\sigma_{xx} - \sigma_{yy})^2 + (\sigma_{yy} - \sigma_{zz})^2 + (\sigma_{zz} - \sigma_{xx})^2 + 6(\sigma_{xy} + \sigma_{yz} + \sigma_{zx})^2 < g^2, \tag{2.68}$$

avec g la valeur de contrainte à ne pas dépasser. Dans un espace engendré par les contraintes (σ_1,σ_2,σ_3), la limite de Von Mises est un cylindre d'axe (1,1,1) et de section circulaire de rayon g.

Critère de Tresca

Le vecteur contrainte tangentielle a un module inférieur à une valeur τ. Dans un espace engendré par les contraintes (σ_1,σ_2,σ_3), la limite de Tresca est un cylindre d'axe (1,1,1) et de section hexagonal de coté τ.

Complément vidéo Pour un complément d'information, je vous invite à visionner la vidéo faq010 disponible sur http ://umtice.univ-lemans.fr/course/view.php ?id=850.

2.6.3 Méthode de calcul

Lors des travaux pratiques, les charges maximales à appliquer à la structure doivent absolument être calculée avant de faire les essais. L'enseignant, ne vous donnera l'autorisation de charger cette structure que lorsque vous lui aurez fourni les valeurs que vous ne dépasserez pas.

La démarche à suivre est la suivante :

— bilan des actions
— calcul du torseur des efforts intérieurs
— détermination des évolutions de ses composantes le long de la poutre (avec l'abscisse curviligne s) :
  — effort normal : $N(s) =$
  — effort tranchant dans la direction $\vec{y}$: $T_y(s) =$
  — effort tranchant dans la direction $\vec{z}$: $T_z(s) =$
  — moment de torsion : $M_x(s) =$
  — moment de flexion autour de l'axe $H\breve{y}$: $M_{fy}(s) =$
  — moment de flexion autour de l'axe $H\breve{z}$: $M_{fz}(s) =$
— recherche du point le plus sollicité : Les critères de limite d'élasticité s'écrivant en élasticité, il faudrait calculer le tenseur des contraintes en tout point P est lui appliquer un critère (par exemple de Von Mises pour de l'acier). On peut simplifier le critère dans quelques cas particuliers :

si la poutre est soumise à de la flexion M_{fz}, de l'effort tranchant T_y et de l'effort normal N, la contrainte en un point P de la section droite tel que $\vec{HP} = \hat{y}\vec{y} + \hat{z}\vec{z}$ est donnée par :

$$\sigma_{xx}(s, \hat{y}) = \frac{N(s)}{S(s)} - \frac{M_{fz}(s)\hat{y}}{I_{Hz}(s)}. \tag{2.69}$$

Il faut rechercher le maximum et le minimum de σ_{xx}. On considérera donc les demie-épaisseurs de la poutre $\hat{y}_{maxi} = h(s)/2$ ou $\hat{y}_{maxi} = -h(s)/2$. On se limitera :
— pour de l'acier à $-240\,MPa < \sigma_{xx} < 240\,MPa$,
— pour de l'aluminium et ses alliages à $-30\,MPa < \sigma_{xx} < 30\,MPa$,
— pour du bois sollicité dans le sens des fibres (longitudinalement) à $-20\,MPa < \sigma_{xx} < 50\,MPa$.
Pour les autres matériaux, consultez les tableaux affichés en salle tp.

si la poutre est soumise à de la torsion pure M_x, et que la section est circulaire de rayon $r(s)$, alors la contrainte est une contrainte de cisaillement. Elle est donnée en un point P de la section droite tel que $\vec{HP} = \hat{r}\vec{e}_r$ par,

$$\sigma_{x\theta}(s, \hat{r}) = \frac{M_x(s)\hat{r}}{I_0(s)}. \tag{2.70}$$

Sa valeur maximale est donnée pour $\hat{r} = r(s)$. On se limitera :
— pour de l'acier à $-240/2\,MPa < \sigma_{x\theta} < 240/2\,MPa$,
— pour de l'aluminium et ses alliages $-30/2\,MPa < \sigma_{x\theta} < 30/2\,MPa$,
Pour les autres matériaux, consultez les tableaux affichés en salle tp.

dans le cas où en un point est présent une contrainte normale σ_{xx} et une contrainte de cisaillement $\sigma_{x\theta}$, alors on calculera une contrainte équivalente (de Tresca),

$$\sigma_{equiv} = \sqrt{\sigma_{xx}^2 + 4\sigma_{x\theta}^2}. \tag{2.71}$$

Sa valeur doit être comprise :
— pour de l'acier entre $-240\,MPa < \sigma_{equiv} < 240\,MPa$,
— pour de l'aluminium et ses alliages entre $-30\,MPa < \sigma_{equiv} < 30\,MPa$,

2.6.4 Exemple de calcul

Soit une poutre droite $AB = l\vec{i}$ (avec $l = 0.2$ m), encastrée au point A et chargé par un effort $F\vec{j}$ en B, de section circulaire de rayon $r = 0.005$ m, en acier. Calculez la force F maximale admissible par la structure.

— bilan des actions :
une liaison encastrement en A $\left\{ \begin{array}{c} \vec{R}_1 \\ \breve{M}_1 \end{array} \right\}_A$;
un torseur de chargement $\left\{ \begin{array}{c} F\vec{j} \\ \breve{0} \end{array} \right\}_B$
— calcul du torseur des efforts intérieurs : on oriente la poutre de A vers B. Le torseur des efforts intérieurs en $H(s)$ tel que $\vec{AH} = s\vec{i}$, se calcule en fonction de la partie aval :

$$\{\tau_H\} = \left\{ \begin{array}{c} F\vec{j} \\ \breve{0} \end{array} \right\}_B = \left\{ \begin{array}{c} F\vec{j} \\ F(l-s)\breve{k} \end{array} \right\}_H = \left\{ \begin{array}{c} F\vec{y} \\ F(l-s)\breve{z} \end{array} \right\}_H, \tag{2.72}$$

avec $(H, \vec{x}, \vec{y}, \vec{z})$ le repère local en H.

— détermination des évolutions de ses composantes le long de la poutre (avec l'abscisse s) :
  — effort normal : $N(s) = 0$
  — effort tranchant dans la direction $\vec{y}$: $T_y(s) = F$
  — effort tranchant dans la direction $\vec{z}$: $T_z(s) = 0$
  — moment de torsion : $M_x(s) = 0$
  — moment de flexion autour de l'axe $H\breve{y}$: $M_{fy}(s) = 0$
  — moment de flexion autour de l'axe $H\breve{z}$: $M_{fz}(s) = F(l - s)$
— recherche du point le plus sollicité :
  La poutre est soumise à de la flexion M_{fz} de l'effort tranchant T_y, la contrainte en un point P de la section droite tel que $\vec{HP} = \hat{y}\vec{y} + \hat{z}\vec{z}$ est donnée par :

$$\sigma_{xx}(s, \hat{y}) = -\frac{F(l-s)\hat{y}}{\pi r^4/4}. \tag{2.73}$$

  Il faut rechercher le maximum et le minimum de σ_{xx}. On considérera donc les demie-épaisseurs de la poutre $\hat{y}_{maxi} = r$ ou $\hat{y}_{maxi} = -r$. On obtient donc :

$$\sigma_{xx}(0, -r) = \frac{Flr}{\pi r^4/4} = \frac{4Fl}{\pi r^3}, \tag{2.74}$$

  d'où,

$$F < \frac{240\,10^6\ \mathsf{Pa}\pi r^3}{4l}. \tag{2.75}$$

  Soit pour une poutre de rayon $r = 0.005$ m et une longueur de $l = 0.2$ m, une force maximale admissible de $F = 118$ N.

Assimilation Pour vérifier que vous avez assimilé ce paragraphe, je vous invite à obtenir le brevet 076.

Si vous avez des difficultés, je vous invite à contacter le référent du brevet correspondant, dont le mél est disponible sur http ://umtice.univ-lemans.fr/course/view.php ?id=850.

2.7 Non linéarités géométriques (grands déplacements)

Le cours a été mené dans l'hypothèses des petites perturbations (petites déformations et petits déplacements par rapport aux dimensions de la structure). Lorsque l'hypothèse des petits déplacement est caduque, il faut réécrire le torseur des efforts intérieurs dans la configuration déformée et non la configuration initiale. Une méthode itérative doit être mise en place.

Ceci ne sera pas fait analytiquement dans ce cour. Vous le ferez numériquement dans le cours de modélisation et expérimentalement lors du travail pratique sur le flambement.

2.8 Formulation variationnelle

2.8.1 Principe des travaux virtuels

W* =

2.8.2 Equation d'équilibre

W* =

2.8.3 Modèle variationnel en déplacement

W* =

2.8.4 Modèle variationnel mixte

W* =